จง ✕ ทับคำที่เขียนผิดแล้วเขียนให้ถูก

1. ก้าวปี เหนือใต้ ลำไย .....
2. มะลิ ทะนุ ชะเง้อ .....
3. ก็ได๊ ราตรี ไปตลาด.....
4. ภาสี ไหว้พระ ขโมย .....
5. ทะเราะ ซู่ซ่า พยาบาล.....
6. ปีมะแม ภูเขา บุหลี่ .....
7. กีฬา ถือโซ่ จู๊จี๊ .....
8. พายุ ในใจ ผู้เฒ่า .....
9. แม่ครัว อยู่ไกล้ ประตู .....
10. ทหาร กุลี มุทะรุ .....
11. ตระกั่ว ถ่อเรือ ปีเถาะ .....
12. เมื่อไล กระบี่ วิธี .....
13. กะลาสี สำรี ไถนา .....
14. ใส่ใจ ใต้เท้า เร้าไก่ .....

จงเขียนคำตรงข้ามต่อไปนี้

1. อ้วน = ...
2. มืด = ...
3. ขาว = ...
4. มาก = ...
5. สูง = ...
6. ยาว = ...
7. หลับ = ...
8. สกปรก = ...
9. เหม็น = ...
10. ร้อน = ...
11. เร็ว = ...
12. บาง = ...
13. ขาว = ...
14. ผู้หญิง = ...

จงเขียนคำตรงกันข้ามต่อไปนี้

1. หน้า = ...
2. แข็งแรง = ...
3. อิ่ม = ...
4. บาป = ...
5. กล้า = ...
6. นรก = ...
7. ปิด = ...
8. รัก = ...
9. ร้องไห้ = ...
10. ถือ = ...
11. เสียใจ = ...
12. ถูก = ...
13. บน = ...
14. เปียก = ...

โยงคำที่มีความหมายตรงกันข้าม

ตื่น	อ้วน
นรก	ขาว
ถือ	สั้น
บาง	สว่าง
จริง	ต่ำ
หิว	หลับ
มืด	สวรรค์
รัก	อิ่ม
ดำ	หัวเราะ
ร้องไห้	วาง
สูง	หนา
ผอม	เท็จ
ยาว	เกลียด

จงเติมคำตอบลงในช่องว่าง

ชี ปีก ตี ปี รีด

ฉีก ดี ปีน จีบ นี

1. ฉันเป็นเด็ก .....
2. พี่เห็นชะ .....
3. คุณแม่ .....ผ้า
4. ฉันกินผัก .....
5. น้องชอบดอกจำ .....
6. นกใช้ ..... บิน
7. นักดนตรี .....กลอง
8. เราไม่ ..... กระดาษ
9. เราไม่ ..... ต้นไม้
10. คุณแม่ทานขนม .....

จงแก้คำผิด

1. ระคัง .....
2. กะบือ .....
3. ใคล .....
4. ละกา .....
5. มะละ .....
6. เวรา .....
7. กีลา .....
8. ทานี .....
9. พูเขา .....
10. ทุระ .....
11. ไฟไม่ .....
12. พาระ .....
13. ฝ่าทุลี .....
14. เณน .....

จงเลือกคำเดี่ยวต่อไปนี้เติมในช่องว่างให้เป็นคำคู่ที่มีความหมายถูกต้อง

โซ เล เร เร่ เข้ เปล เจ เว

เน ยะ ระ พ่อ ตำ สำ งู กำ

1. หาบ.....
2. ทะ .....
3. จำ .....
4. เก .....
5. ไกว.....
6. จระ.....
7. คะ .....
8. ระ .....
9. .....อา
10. .....แม่
11. .....รา
12. .....ลี
13. .....เห่า
14. .....ไร
15. .....ลา
16. .....เซ

จง✕ คำที่ใช้สระเหมือนกับคำทางซ้ายมือ

1. เบื่อ	ห้าม	ยอม	เรือน
2. กลัว	บัว	กระ	ยาว
3. ผู้	กิน	รู้	มัน
4. วิ่ง	ลิง	ตาม	ปืน
5. ไฟ	พาน	ฟืน	ไข
6. หิน	สี	นิ่ม	มืด
7. ขุด	ลู่	อุ่น	น้ำ
8. ดำ	กิน	เสีย	ซ้ำ
9. จะ	สาย	ขัน	มะ
10. เบา	ตาย	เล้า	แรง

จง✕ คำที่ใช้พยัญชนะต้นเหมือนคำที่กำหนดให้

1. สอบ	อม	สั้น	ฝี
2. ดาว	สม	อม	ดม
3. จอก	การ	จาน	อ่าน
4. เผือก	ผ่าน	น่าน	การ
5. เปีย	ยาย	ไป	นา
6. โต	โป	จับ	เต่า
7. ท้อง	น้อง	ทำ	ดี
8. พ่อ	ผ่าน	พ้น	ไป
9. นิด	น้อง	ดำ	ขำ
10. ซน	เล่น	ซ่อน	หา

จงเติมพยัญชนะต้นและวรรณยุกต์ในช่องว่างให้ได้คำที่ถูกต้อง

ใบฎี_า	เ_าวัลย์	กะโ_ กะเ_
กอไ_ _า	หัวเ_าะเ_าะ	เ_าะเย้ย
ผู้เ_าผู้เ_	ขาเ_ะ_ะ	กะ_า_
จำเ_าะมาเ_อะ	แก่เ_าตา_ว	ทะเ_าะ
เ_าะปลู_	ร้อ_เพ_ _	ขี้_อเขา
เยอะแ_ะ	อวย_ร	เอี้_อา_ร

จง✓ หน้าคำถูกและ✕ หน้าคำผิดแล้วแก้ให้ถูก

1. ..... อาณา .....

2. ..... ภาสา .....

3. ..... ภาสี .....

4. .....กำไร .....

5. .....พูเขา .....

6. .....อำเพอใจ .....

7. .....ทรยศ .....

8. ..... ยางรบ .....

9. ..... ตะกร้า .....

10. ..... ภายุ .....

11. ..... นาริกา .....

12. ..... เช้าตรู่ .....

13. ..... ตำรวด .....

14. ..... หัวเราะ .....

จงแก้คำผิด

1. ละยะ แก้เป็น .....
2. กะดาน แก้เป็น .....
3. ขะโมย แก้เป็น .....
4. โจล แก้เป็น .....
5. ก้าวอี้ แก้เป็น .....
6. กะดุม แก้เป็น .....
7. โลงเรียน แก้เป็น .....
8. ชะลา แก้เป็น .....
9. โทรทัส แก้เป็น .....
10. วิธยุ แก้เป็น .....
11. กีรา แก้เป็น .....
12. ลำใย แก้เป็น .....
13. ลองเท้า แก้เป็น .....
14. ฟ้อนลำ แก้เป็น .....

จงเติมพยัญชนะและสระที่ขาดหายไป

ช้างเชือกนี้เรียกว่า

ช้_____ง พ_____า ย

เรือที่แล่นด้วยแรงลมเรียกว่า

เ_____อ ใ_____

คำสุภาพที่ใช้แทนควายคือ

ก_____ะ บื_____

คำสุภาพที่ใช้แทนงูคือ

_____ส_____ พิ_____

อะไรเอ่ย! รู้แล้วเขียนบอกด้วย

1. เป็นสัตว์น้ำมี 8 ขา มีกล้ามโต ๆ 2 กล้าม เดินโซเซไปมา

   ตอบ .....

2. ดอกไม้ที่มีสีสวย มีกลิ่นหอม มีหนามที่ก้านและลำต้น

   ตอบ .....

3. มีกลิ่นหอม จุดไฟแล้วมีควัน คนนิยมนำไปไหว้พระ

   ตอบ .....

4. มี 5 แถบมี 3 สี โบกสะพัดอยู่บนเสา

   ตอบ .....

5. มี 8 ขา ไต่ไปมาบนหลังคาสร้างบ้านด้วยการชักใย

   ตอบ .....

จงเติมคำลงในช่องว่าง

1.

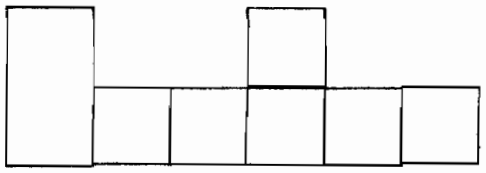

สถานที่ที่ให้ความรู้แก่เราคือ

2.

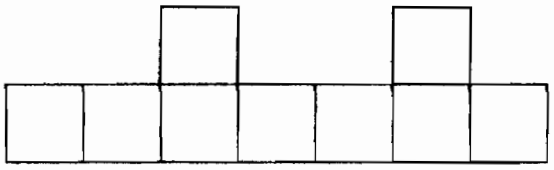

ใช้เดินทางบนอากาศเรียกว่า

3.

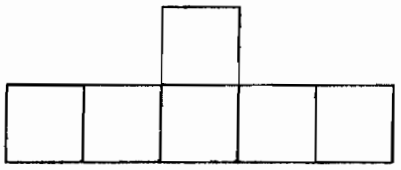

เราใช้ดูเวลาเรียกว่า

4.

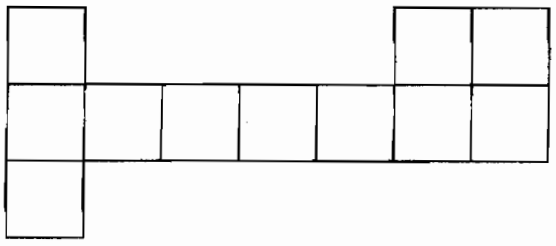

ตั้งอยู่ข้างถนนช่วยเราส่งจดหมายถึงกันคือ

จงเติมคำลงในช่องว่าง

1.

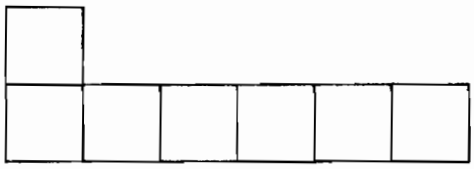

เด็ก ๆ ชอบขี่เล่นมีล้อ 2 ล้อคือ

2.

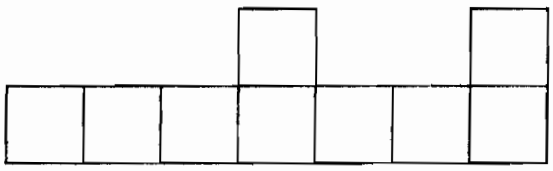

เป็นวงกลมมีสีเหลือง อยู่บนฟ้าในตอนกลางคืน

3.

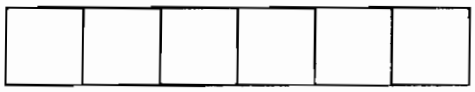

เป็นสถานที่รับฝากเงินเรียกว่า

4.

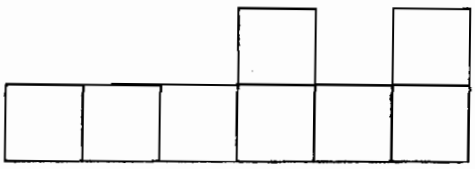

ใช้เป็นพาหนะเดินทางบนบกมีเครื่องบอกราคาคือ

จงวงกลมรอบคำที่เขียนผิดแล้วแก้ให้ถูกต้อง

1. ใบพลูเขาเก็บไว้ในตะกล้า

.....

2. เรือเม๋ยแล่นในทะเล

.....

3. อย่าหัวเลาะในห้องสอบ

.....

4. ขณะนี้ใกล้สอบมากแล้ว

.....

5. ชายตาบอดเป็นคนเกรียจคร้าน

.....

6. วันหยุดไปเที่ยวทะเร

.....

7. ต้นไม้ทำให้อากาสบริสุทธิ์

.....

จงขีดเส้นใต้คำที่เขียนผิดแล้วแก้ให้ถูก

1. เมื่อวานพวกเราได้ไปเที่ยวดอนเจดี

.....

2. ไปโรงเรียนอย่าไผเผอ

.....

3. ฉันซื้อกระเป๋ามาไหม่

.....

4. เสื้อตัวนี้เก่าค่ำค่า

.....

5. เนื้อสะเต๊ะใคร ๆ ก็ทำสู้มะลายูไม่ได้

.....

6. ตัวเรากำพ้าพ่อแม่

.....

7. เด็ก ๆ โรงเรียนนี้เป็นเด็กน่าลัก

.....

จงขีดเส้นใต้คำที่เขียนผิดแล้วแก้ให้ถูกต้อง

1. สู้ซ่า	ไม่ได้	พ่อแม่	.....
2. ทะเลาะ	อายุ	มะริ	.....
3. กระทะ	ปะทะ	กิลิยา	.....
4. ปีละกา	น้ำเซาะ	ชำระ	.....
5. หูไห	ฝ่อแฝ่	ใข่ไก่	.....
6. ใส่ไส้	เข้าถ้ำ	เต้าฮู่	.....
7. กะปิ	เกะกะ	กะใด	.....
8. กอย่า	โง่เง่า	เซ้าซี้	.....
9. มุทะรุ	ปีมะแม	มะค่า	.....
10. ขี่ม้า	ละยะ	แนะนำ	.....
11. วิฬาร์	ภูเฆา	มะระ	.....
12. ธนู	ธุระ	ผู้ไหญ่	.....
13. ธิดา	โง่เขลา	มะริ	.....
14. ประดู่	ฝ่อแฝ่	ตะหนี่	.....

จงแก้คำผิดให้ถูกต้อง

1. โง่เขา แก้เป็น .....
2. ฉะไหนหรือ แก้เป็น .....
3. ไต้ตู้ แก้เป็น .....
4. ตะกล้อ แก้เป็น .....
5. ไต้เท้า แก้เป็น .....
6. ตระกล้า แก้เป็น .....
7. เฒ่าแก่ แก้เป็น .....
8. ถรำ แก้เป็น .....
9. เช้าตลู่ แก้เป็น .....
10. ดีกา แก้เป็น .....
11. ปาณี แก้เป็น .....
12. ปะตู แก้เป็น .....
13. โพ้เพ้ แก้เป็น .....
14. พะเจ้า แก้เป็น .....

จงอ่านคำต่อไปนี้

ปลาวาฬ	แสงแดด	ไก่ตะเพา	บุหรี่
ต้นไทร	ซ่อมแซม	หัวหอม	เช้าตรู่
บ้านเรือน	ตีระฆัง	ผักกาด	จิ้งจก
ร้านค้า	ถังขยะ	รูปภาพ	คุณครู
ขนมปัง	สีสัน	จังหวัด	สะพาน
เข็มขัด	เข็มหมุด	ตำรวจ	ตู้เย็น
น้ำแข็ง	แข็งแรง	ต้มน้ำ	แก้วน้ำ
ธงชาติ	จระเข้	เครื่องปรุง	กองทราย
ทรุดโทรม	เปิดเทอม	ไม้บรรทัด	รถบรรทุก
สกปรก	เศษกระดาษ	งดงาม	ฟักทอง
เศรษฐี	แบบฝึกหัด	ประโยชน์	
เดินเล่น	สนามหญ้า	ล้างหน้า	หมู่บ้าน
แพทย์หญิง	นายแพทย์	พระพุทธรูป	
ต่างประเทศ	เครื่องร่อน	ท่องเที่ยว	

จงอ่านคำต่อไปนี้

ปีนภูเขา ล่องแก่ง รับประทานอาหาร

ในหลวง เล่ห์กระเท่ ขี้ฉ้อ ปลาหมึก

เจ้าดื้อ คะยั้นคะยอ ชะเง้อ เสาะหา

เหนือเกล้า เหนอะหนะ เขลา สำลี

ผักคะน้า แบบฝึกหัด ดอกกุหลาบ

นักบิน ยานอวกาศ ปีวอก ใบฎีกา

ประดู่แดง เชือกฟาง ตู้ยา สมาน

ฝ่าธุลี โพล้เพล้ มะเดื่อ ยโสโอหัง

ร่ำไร พระราชวัง กองทัพ ครู

คุณครู เปลี่ยนแปลง ตั๋วรถไฟ ขอโทษ

สวัสดี เหยือกน้ำ ปลาฉลาม ถังขยะ

จิ้งจก เตียงนอน ช้อนส้อม บันได

ร้องเพลง สับปะรด ขนมปัง ขนมเค้ก

โทรทัศน์ โทรศัพท์ โทรเลข เลขคณิต

จงอ่านคำต่อไปนี้

มะเขือ	พร่ำพิไร	มะไฟ	โพล้เพล้
ราคา	เป่าแตร	โยธา	ใบโสน
น้ำรั่ว	นอนแผ่	ปะทะ	ปูแสม
ปีฉลู	ขอบคุณ	หน้าต่าง	ไอศกรีม
เบื่อระอา	ใบฎีกา	พิเคราะห์	พาเหาะ
พระราชินี	แบบฝึกหัด	ยิ้มแย้ม	ประชาชน
ห้องสมุด	อาบน้ำ	จังหวัด	เตรียมตัว
ของเล่น	ตำบล	อำเภอ	จิ้งจอก
ประเพณี	ฝนตก	หน่อไม้	ครึกครื้น
ถือห่อไข่	ต้นไทร	ซ่อมแซม	หัวหอม
เลือดออก	เช้าตรู่	ลำคลอง	ไฟไหม้
ถ้วยชาม	บ้านเรือน	ปวดท้อง	นักดนตรี
ผักกาด	ตะวันออก	ตะวันตก	รถบรรทุก

ตีระฆัง เซนต์โยเซฟ อัสสัมชัญ เซนต์คาเบรียล

จงเติมคำตอบที่ถูกต้อง

1. 12 มากกว่า 4 อยู่ .....
2. 31 มากกว่า 17 อยู่ .....
3. 24 มากกว่า 12 อยู่ .....
4. 43 มากกว่า 21 อยู่ .....
5. 44 มากกว่า 34 อยู่ .....
6. 70 มากกว่า 37 อยู่ .....
7. 61 มากกว่า 20 อยู่ .....
8. 54 มากกว่า 45 อยู่ .....
9. 72 มากกว่า 27 อยู่ .....
10. 89 มากกว่า 72อยู่.....
11. 40 มากกว่า 11 อยู่.....
12. 33 มากกว่า 19 อยู่.....
13. 28 มากกว่า 14 อยู่.....
14. 35 มากกว่า 16 อยู่.....

จงเติมเครื่องหมาย>หรือ<หรือ= ลงใน □

1.	13	□	53	42	□	42
2.	27	□	27	51	□	89
3.	17	□	61	91	□	49
4.	42	□	72	35	□	35
5.	83	□	39	92	□	29
6.	76	□	51	30	□	28
7.	15	□	15	40	□	40
8.	32	□	32	50	□	49
9.	53	□	69	39	□	29
10.	70	□	19	103	□	130
11.	31	□	13	100	□	99
12.	46	□	45	110	□	101
13.	56	□	65	76	□	77
14.	89	□	90	13	□	30

จง ○ ล้อมรอบคำตอบที่ถูกต้อง

1. จำนวนมากกว่า 25 อยู่ 5

ก. 48 ข. 30 ค. 27

2. 89 มากกว่า 56 อยู่

ก. 78 ข. 33 ค. 28

3.3746 เลขใดคือหลักสิบ

ก. 6 ข. 7 ค. 4

4.จำนวนใดมีน้อยกว่า 564

ก. 546 ข. 645 ค. 564

5.จำนวนใดมากกว่า 1999

ก. 999 ข. 2000 ค. 1199

6. 4783 เลขใดคือหลักร้อย

ก. 4 ข. 7 ค. 8

จงเติมตัวเลขลงใน □ ให้ถูกต้อง

1. 635 + □□□ = 957

2. 249 + □□□ = 450

3. □□□ + 456 = 577

4. □□□ + 354 = 688

5. 487 + 120 = □□□

6. 493 + □□□ = 694

7. □□□ + 432 = 754

8. 873 + 485 = □□□□

จงเติมตัวเลขใน □ ให้ถูกต้อง

1. 8 6 5 _
□□□
644

2. □□ 6 7 _
3 5 □□
5043

3. 6 8 6 _
□□□
111

4. □□ 6 9 _
4 4 □□
1354

5. □□□
5 8 3 _
215

6. 6 □ 6 □
3 2 □ 1 _
3011

7. □□□
2 3 4 _
624

8. □ 4 □ 3
4 □ 3 □ +
7251

จง◯ ล้อมรอบคำตอบที่ถูกที่สุด

1. ผลลัพธ์ข้อใดมีค่าเท่ากับ 100

ก. 10+10 ข. 10+100 ค. 10+90

2. ผลลัพธ์ในข้อใดมีค่าเท่ากับ 98

ก.100-2 ข. 90+12 ค. 78+10

3. เดือนแรกของปี คือเดือนอะไร

ก. ธันวาคม ข. มกราคม ค. ตุลาคม

4. ผลลัพธ์ของจำนวน 45+21+10 = ☐

ก. 70+6 ข. 45+41 ค. 31+21

5. 70,410 เลขใดคือเลขในหลักพัน

ก. 7 ข. 0 ค. 4

6. ใน 1 สัปดาห์ มีกี่วัน

ก. 8 วัน ข. 6 วัน ค. 7 วัน

7. ธงชาติไทย มีทั้งหมดกี่สี

ก. 3 สี ข. 2 สี ค. 4 สี

จง ◯ ล้อมรอบคำตอบที่ถูกต้อง

1. 10+10+8 = □

ก. 28 ข. 38 ค. 18

2. 30+12+9 = □

ก. 40 ข. 32 ค. 51

3. 542 – 250 = □

ก. 292 ข. 311 ค. 312

4. 72 – □ = 56

ก. 22 ข. 16 ค. 128

5. □ + 54 = 64

ก. 1 ข. 10 ค. 9

6. (85 – 12) + 20 = □

ก. 93 ข. 103 ค. 83

7. 1+2+3+4+5 = □

ก. 12345 ข. 23 ค. 15

จงเติมตัวเลขลงในช่องว่างให้ถูกต้องลงใน □

นับเพิ่มทีละ 3

3		9					
						45	

นับเพิ่มทีละ 5

	10					35	
				65			

นับเพิ่มทีละ 10

			40				
	100			130			

นับเพิ่มทีละ 20

					120		
180							320

จงเขียนเป็นตัวเลขให้ถูกต้อง

1. 8 สิบกับ 3 หน่วย .....
2. 9 สิบกับ 5 หน่วย .....
3. 4 สิบกับ 8 หน่วย .....
4. 8 ร้อยกับ 9 สิบกับ 0 หน่วย .....
5. 6 ร้อยกับ 7 สิบกับ 2 หน่วย .....
6. 3 ร้อยกับ 0 สิบ9 หน่วย .....
7. 7 ร้อยกับ 1 สิบกับ 0 หน่วย .....
8. 5 ร้อยกับ 5 สิบกับ 5 หน่วย .....
9. 9 ร้อยกับ 4 สิบกับ 3 หน่วย .....
10. 1 ร้อยกับ 1 สิบกับ 9 หน่วย .....
11. 8 พันกับ 0 ร้อยกับ 8 สิบกับ 4 หน่วย.....
12. 4 พันกับ 6 ร้อยกับ 5 สิบกับ 0 หน่วย .....
13. 1 ร้อยกับ 0 สิบกับ 5 หน่วย .....
14. 9 พันกับ 0ร้อยกับ 0 สิบกับ 5หน่วย .....
15. 5 ร้อยกับ 6 สิบกับ 0 หน่วย .....

จงกระจายจำนวนต่อไปนี้

1. 28 =.....
2. 79 =.....
3. 46 =.....
4. 99 =.....
5. 100 =.....
6. 339 =.....
7. 1045 =.....
8. 987 =.....
9. 500 =.....
10. 643 =.....
11. 1999 =.....
12. 258 =.....
13. 70 =.....
14. 930 =.....
15. 842 =.....

จงเขียนจำนวนที่กำหนดให้ต่อไปนี้ให้เป็นตัวหนังสือ

1. 0 = ...
2. 5 = ...
3. 12 = ...
4. 39 = ...
5. 78 = ...
6. 579 = ...
7. 112 = ...
8. 211 = ...
9. 895 = ...
10. 736 = ...
11. 101 = ...
12. 111 = ...
13. 455 = ...
14. 222 = ...
15. 969 = ...

จงเปลี่ยนให้เป็นตัวเลขที่ถูกต้อง

1. ห้าสิบเอ็ด = ...
2. ยี่สิบสอง = ...
3. แปดสิบห้า = ...
4. หนึ่งพันหนึ่งร้อย = ...
5. เก้าร้อยเก้าสิบเอ็ด = ...
6. ห้าร้อย = ...
7. หนึ่งร้อยเอ็ด = ...
8. สองพันยี่สิบสอง = ...
9. แปดร้อยเอ็ด = ...
10. ห้าสิบสอง = ...
11. สามหมื่น = ...
12. สี่ร้อยเก้าสิบแปด = ...
13. หกสิบ = ...
14. เจ็ดร้อยสิบเอ็ด = ...
15. แปดสิบสอง = ...

จงใส่เครื่องหมาย >หรือ<หรือ= ลงในช่องว่าง

1. 59 ☐ 50+9
2. 23+55 ☐ 54+24
3. 31+17 ☐ 31 – 27
4. 16 – 11 ☐ 11+16
5. 41 – 41 ☐ 12 – 12
6. 52 – 51 ☐ 3 – 2
7. 700 – 1 ☐ 400+1
8. 11+23 ☐ 56 – 22
9. 78+45 ☐ 87+54
10. 12+29 ☐ 41
11. 59 ☐ 95
12. 808 ☐ 707
13. 1+1+1 ☐ 2+1
14. 57+0 ☐ 0+57
15. 100+10 ☐ 11

จงกระจายจำนวนต่อไปนี้ให้ถูกต้อง

1. 26 = ...
2. 157 = ...
3. 651 = ...
4. 432 = ...
5. 300 = ...
6. 753 = ...
7. 169 = ...
8. 673 = ...
9. 567 = ...
10. 649 = ...
11. 202 = ...
12. 278 = ...
13. 757 = ...
14. 610 = ...
15. 900 = ...

จงทำให้เป็นผลสำเร็จ

1. 488 − 56 = ____

2. 921 − 50 = ____

3. 934 − 844 = ____

4. 807 − 651 = ____

5. 380 − 123 = ____

6. 706 − 585 = ____

7. 1000 − 456 = ____

8. 691 − 147 = ____

จงเขียนเครื่องหมาย >หรือ<หรือ=ลงในช่องว่าง

1. 2	☐	6	2. 16	☐	61
3. 9	☐	6+3	4. 54	☐	98
5. 10	☐	01	6. 69	☐	25
7. 26	☐	27	8. 78	☐	78
9. 100	☐	100	10. 41	☐	49
11. 978	☐	654	12. 39	☐	36
13. 258	☐	159	14. 20	☐	20
15. 50	☐	49+1	16. 79	☐	78
17. 93	☐	90+2	18. 28	☐	49
19. 32	☐	31	20. 46	☐	81
21. 45	☐	48 – 3	22. 33	☐	3+3
23. 12	☐	12+0	24. 99	☐	66
25. 63	☐	23+40	26. 123	☐	6
27. 55	☐	52	28. 70	☐	69+1

จง ✗ ทับหน้าข้อที่ถูกต้อง

1. จำนวน 21 อ่านว่าอย่างไร

   ก. สองหนึ่ง ข. ยี่สิบเอ็ด

   ค. ยี่สิบเจ็ด ง. สิบเอ็ด

2. จำนวน 36 เลข 6 เป็นหลักอะไร

   ก. หน่วย ข. สิบ

   ค. ร้อย ง. พัน

3. จำนวนใดมากกว่า 56 อยู่ 10

   ก. 46 ข. 66

   ค. 56 ง. 36

4. จำนวน 58 ตรงกับข้อใด

   ก. 45+12 ข. 44+34

   ค. 60 – 2 ง. 22+26

5. จำนวนที่หายไป 15 , 12 , 9 , __ , 3

   ก. 10 ข. 6

   ค. 8 ง. 4

จงทำให้เป็นผลสำเร็จ

1. 15 + 17 = ____

2. 28 + 29 = ____

3. 51 + 23 = ____

4. 29 + 54 = ____

5. 123 + 101 = ____

6. 19 + 13 = ____

7. 73 + 23 = ____

8. 80 + 26 = ____

9. 46 + 30 = ____

10. 450 + 268 = ____

จงเติมตัวเลขใน□

1. □2□6 +
   5□4□
   5779

2. 9□6□ −
   □3□4
   9534

3. □□98 −
   53□□
   4670

4. 5□7□ +
   24□6
   □797

5. □6□5 +
   8□3□
   9958

6. □6□3 +
   2□3□
   9865

7. 4320 +
   □□□□
   6351

8. □□□□ −
   3614
   1254

จงเรียงลำดับตัวเลขให้ถูกต้อง

1. เรียงลำดับตัวเลขจากมากไปหาน้อย

   12 53 44 10 85 99 75 71 55

ตอบ.....

2. เรียงลำดับตัวเลขจากน้อยไปหามาก

   45 56 39 28 46 73 19 34 25

ตอบ.....

3. เรียงลำดับตัวเลขจากมากไปหาน้อย

   29 37 18 95 80 42 70 78 82

ตอบ.....

4. เรียงลำดับตัวเลขจากน้อยไปหามาก

   65 31 52 47 10 84 33 26 40

ตอบ.....

5. เรียงลำดับตัวเลขจากมากไปหาน้อย

   38 24 35 16 45 54 60 41 36

ตอบ.....

จงเติมตัวเลขลงใน☐ ให้ถูกต้อง

1. 15 + 78 + 0 = ☐
2. 45 + 12 + 3 = ☐
3. 32 + 20 + 9 = ☐
4. 5 + 12 + 126 = ☐
5. 12 + 85 + 30 = ☐
6. 1 + 45 + 35 = ☐
7. 60 + 20 + 10 = ☐
8. 74 + 58 + 5 = ☐
9. 13 + 31 + 3 = ☐
10. 21 + 74 + 56 = ☐
11. 78 + 14 + 36 = ☐
12. 54 + 25 + 32 = ☐

จงทำให้เป็นผลสำเร็จ

1. มีมะนาวอยู่ 703 ผล
   เก็บมาอีก 45 ผล
   รวมมีมะนาว ____ ผล
   ตอบ _____ ผล

---

2. มีขนมอยู่ 2061 ชิ้น
   ขายไป 231 ชิ้น
   จะเหลือขนม ____ ชิ้น
   ตอบ _____ ชิ้น

---

3. ทำงานได้เงินเดือน 5500 บาท
   ซื้อวิทยุไป 1580 บาท
   จะเหลือเงิน ____ บาท
   ตอบ _____ บาท

เขียนเครื่องหมาย✕ คำตอบที่ถูกต้อง

1. ในห้องประชุมจัดที่นั่งไว้ 45 ที่ มีคนเข้าประชุม 52 คน จะต้องจัดที่นั่งเพิ่มอีกกี่ที่

   ก. 7 ที่

   ข. 13 ที่

   ค. 97 ที่

2. แม่ซื้อข้าวสาร 54 บาท ซื้อผัก 16 บาท แม่ยังมีเงินเหลืออีก 11 บาท เดิมแม่มีเงินเท่าไร

   ก. 27 ที่

   ข. 81 ที่

   ค. 59 ที่

3. ฉันมีส้ม 32 ผล แบ่งให้พี่ 10 ผล พ่อให้มาอีก 5 ผล ฉันมีส้มทั้งหมดกี่ผล

   ก. 25 ผล

   ข. 26 ผล

   ค. 27 ผล

จงเขียนประโยคสัญลักษณ์และหาคำตอบ

1. โรงเรียนแห่งหนึ่งมีนักเรียนหญิง 89 คน มีนักเรียนชายมากกว่านักเรียนหญิง 25 คน โรงเรียนนี้มีนักเรียนชายกี่คน

2. พ่อซื้อยาสีฟันราคา 27 บาท ให้เงินคนขายไป 50 บาท จะได้รับเงินทอนเท่าไร

3. มานะมีการบ้านปิดภาคเรียน 40 ข้อ ทำไปแล้ว 33 ข้อ เหลือที่ยังไม่ได้ทำอีกกี่ข้อ

4. ปิติเก็บเงินได้ 32 บาท ถ้าต้องการเก็บเงินได้ 62 บาท ปิติต้องเก็บเงินเพิ่มอีกกี่บาท

จงเติมเครื่องหมาย > หรือ <หรือ = ลงในช่องว่าง

1. 9 ☐ 4
2. 3 ☐ 7
3. 5 ☐ 5
4. 34 ☐ 43
5. 91 ☐ 91
6. 72 ☐ 57
7. 89 ☐ 98
8. 47 ☐ 74
9. 26 ☐ 26
10. 73 ☐ 37
11. 55 ☐ 62
12. 89 ☐ 90
13. 60 ☐ 70
14. 72 ☐ 27
15. 47 ☐ 57
16. 56 ☐ 54
17. 70 ☐ 70
18. 90 ☐ 91
19. 42 ☐ 52
20. 30 ☐ 20
21. 45 ☐ 63

จงเขียนคำตอบลงใน ◯

1. 80 + 6 = ◯
2. 1 + 40 = ◯
3. 30 + 2 = ◯
4. 9 + 60 = ◯
5. 10 + 7 = ◯
6. 0 + 52 = ◯
7. 50 + 4 = ◯
8. 5 + 50 = ◯
9. 90 + 3 = ◯
10. 3 + 90 = ◯
11. 60 + 5 = ◯
12. 4 + 30 = ◯
13. 40 + 1 = ◯
14. 7 + 10 = ◯
15. 90 + 9 = ◯
16. 2 + 70 = ◯
17. 20 + 3 = ◯
18. 6 + 50 = ◯
19. 70 + 9 = ◯
20. 8 + 80 = ◯

จง ✗ ทับภาพที่นำมาเติมในช่อง ? แล้วสัมพันธ์กัน

1.

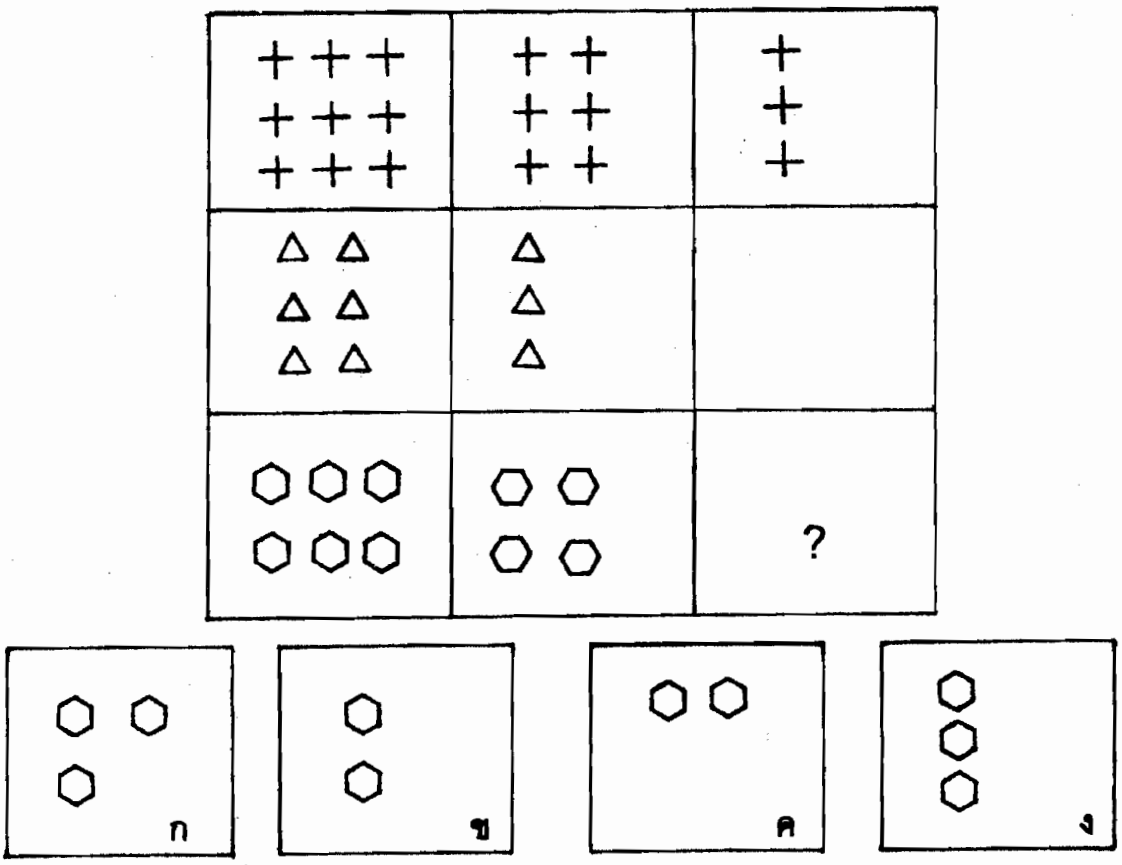

2.

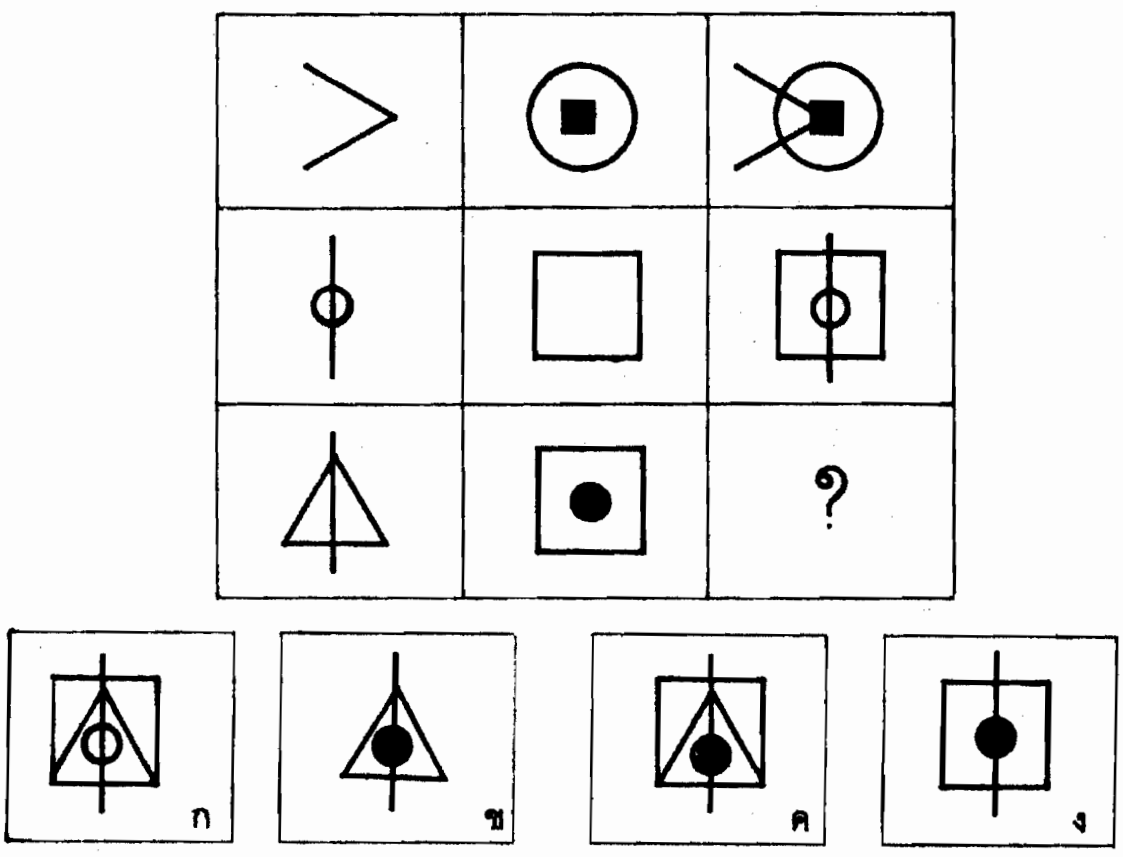

3.

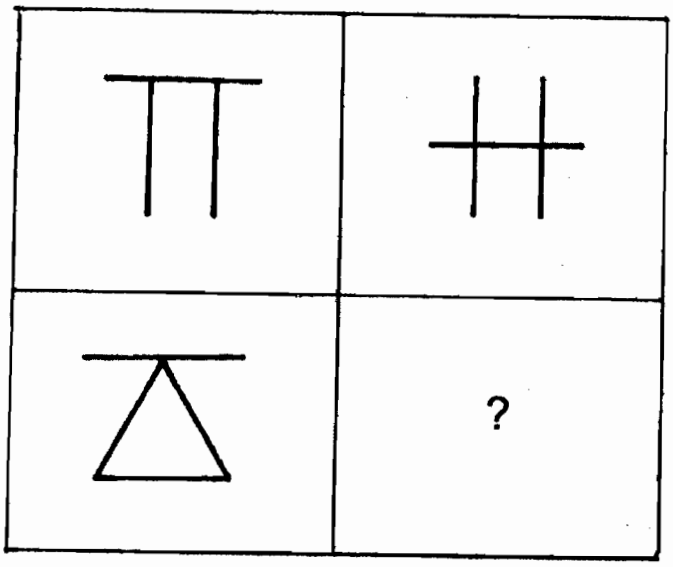

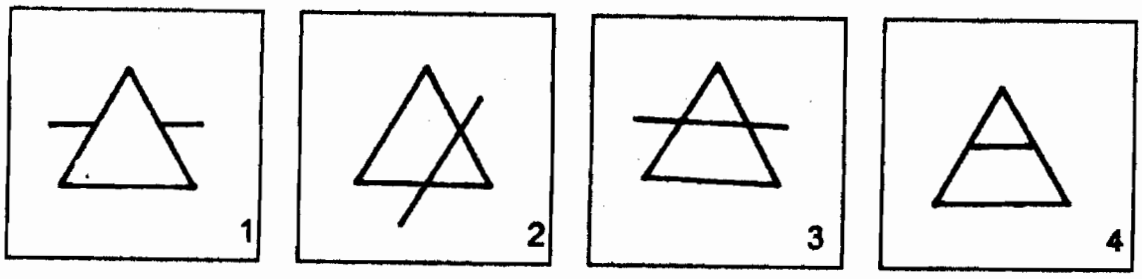

4.

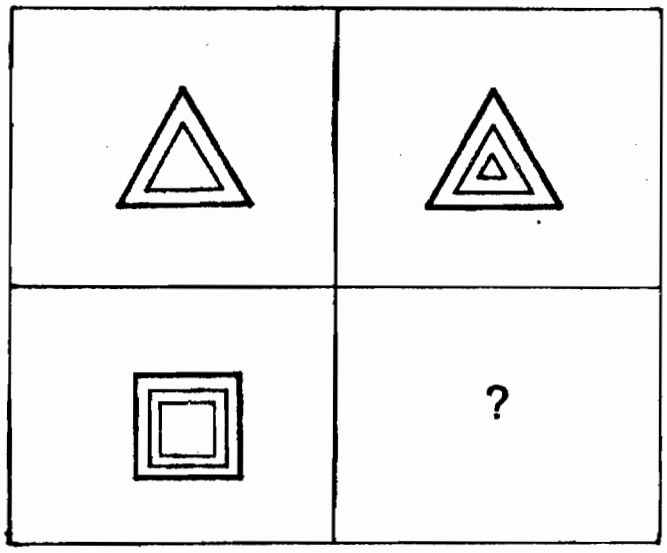

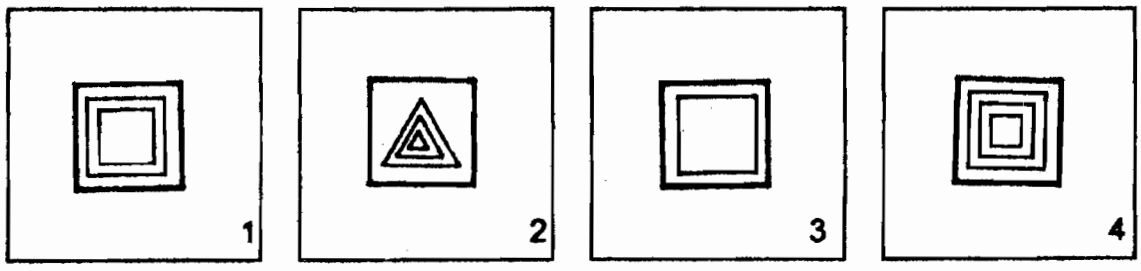

หาภาพที่ซ่อน ☆ ที่เหมือนกับภาพแรก

1

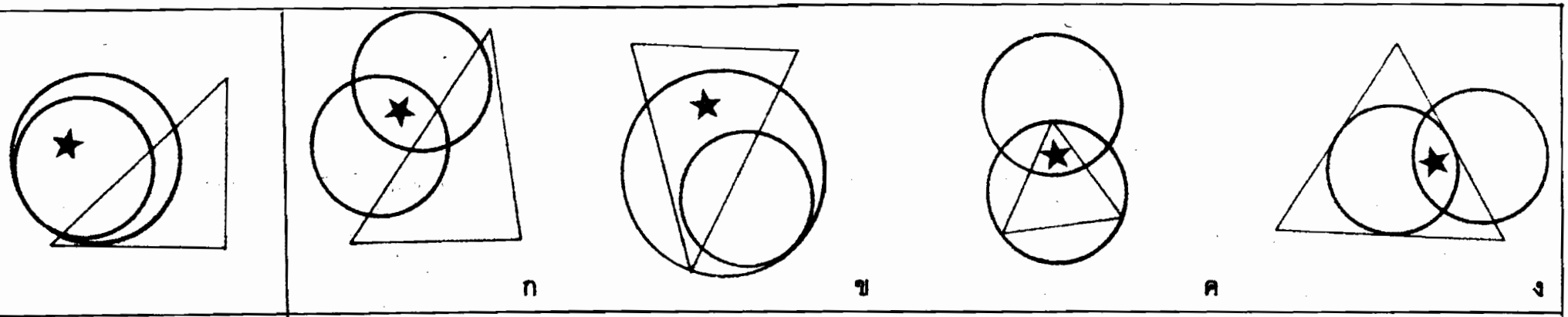

2 .

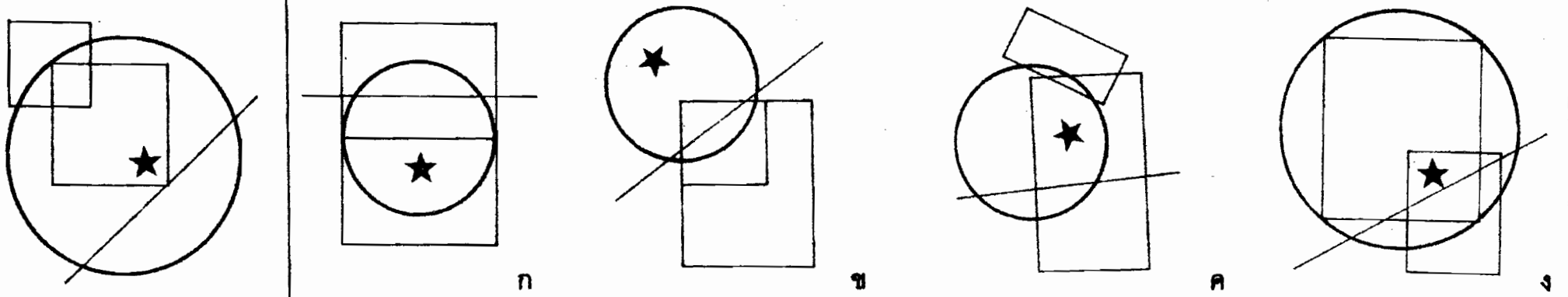

3 .

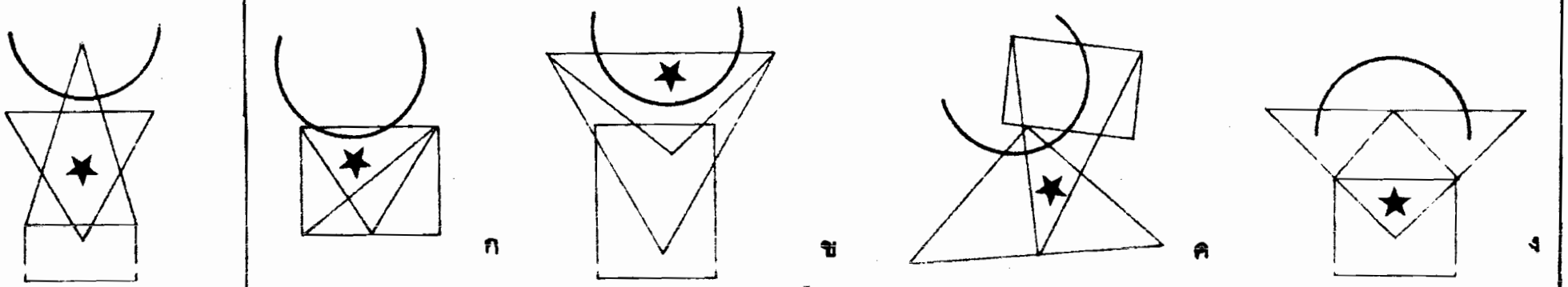

จงเรียงลำดับเหตุการณ์ โดยใส่ตัวเลขใน ☐

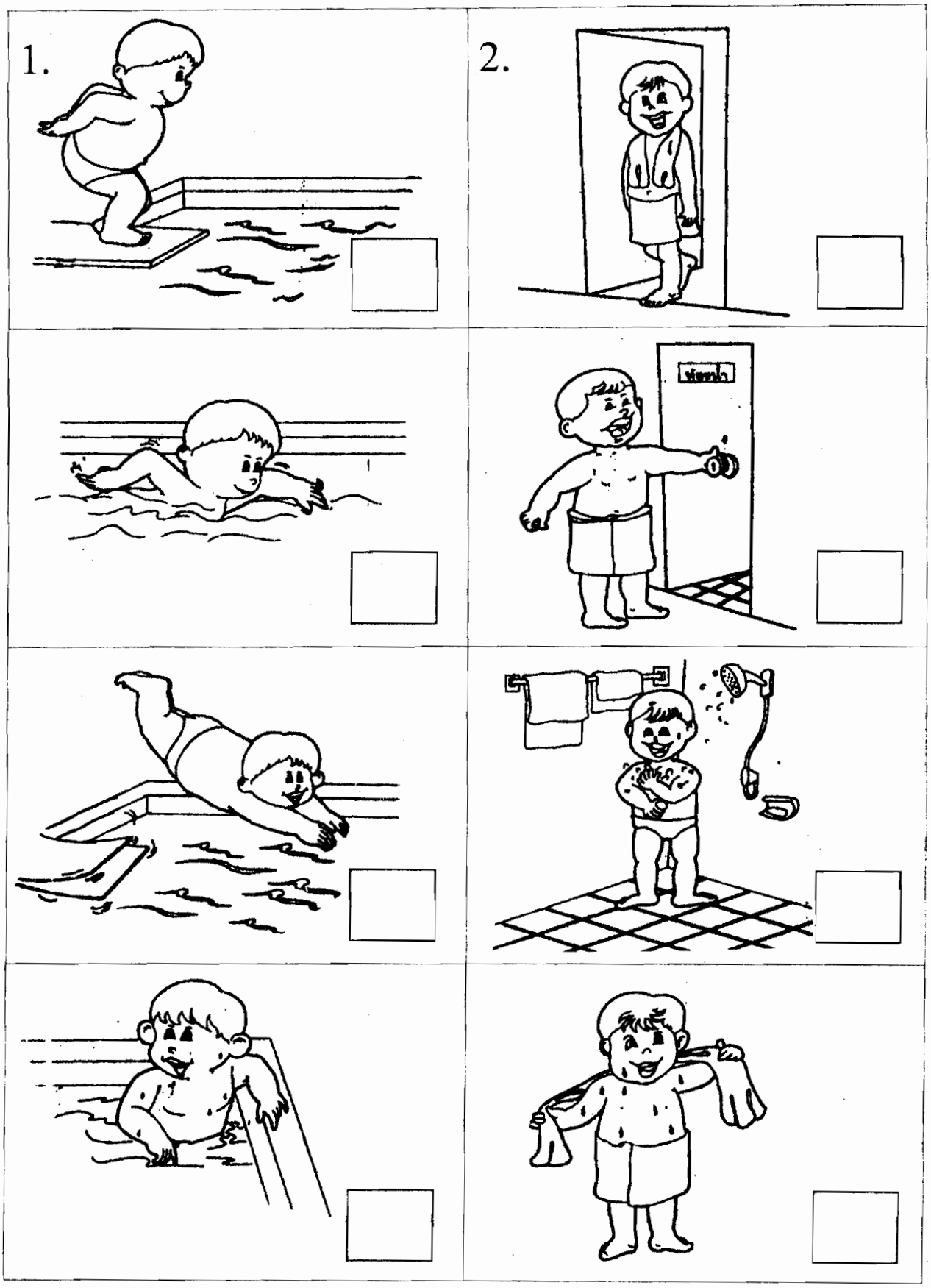

3.

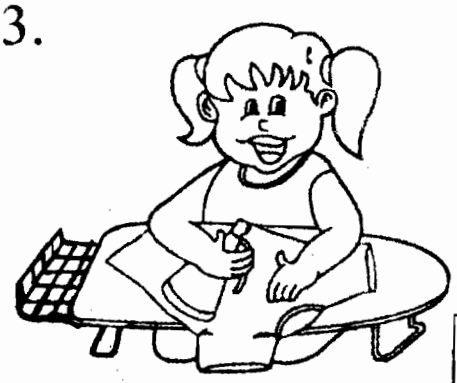

4.

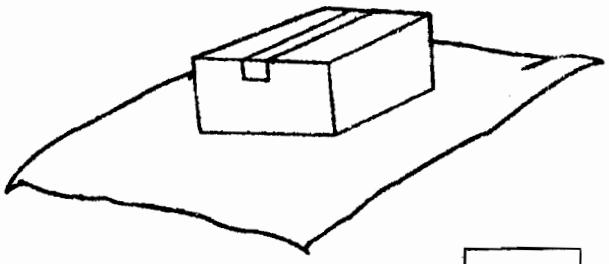

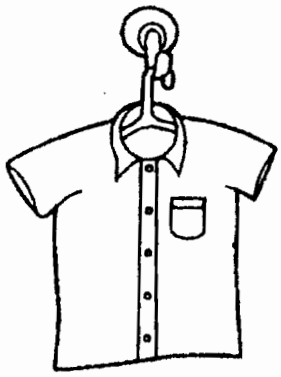

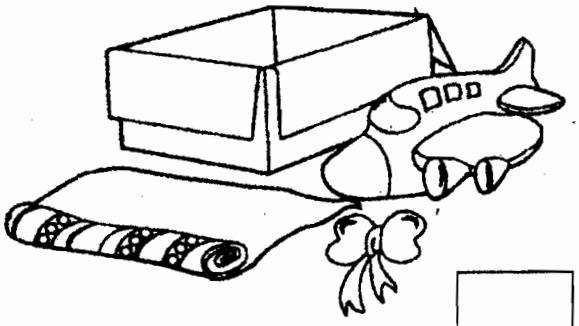

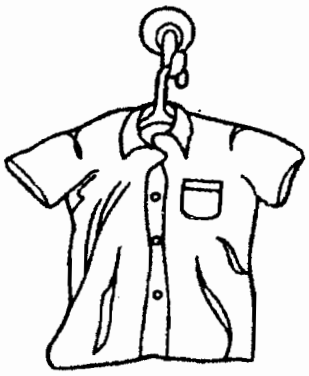

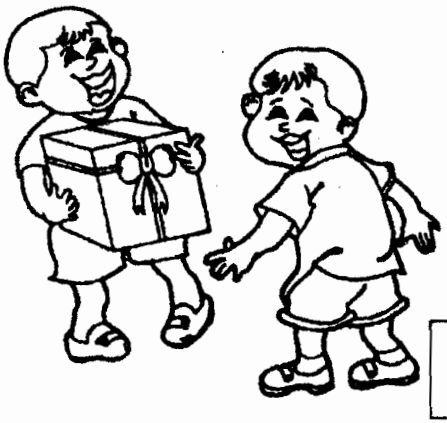

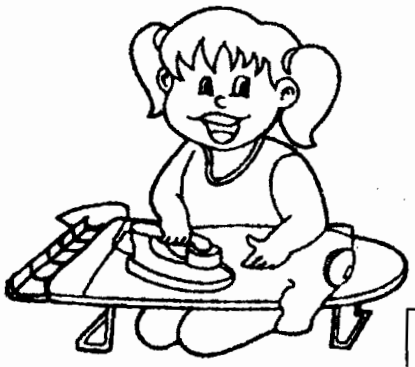

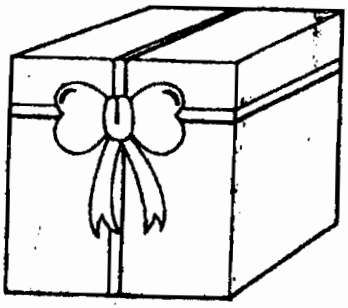

5.

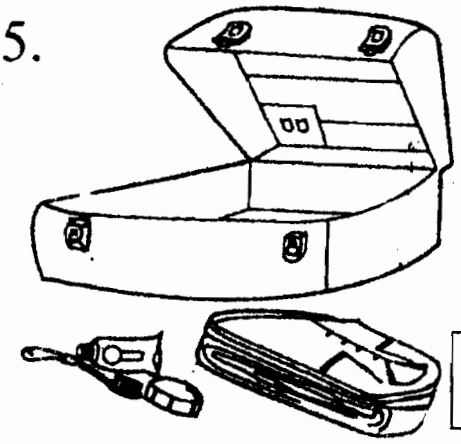

6.

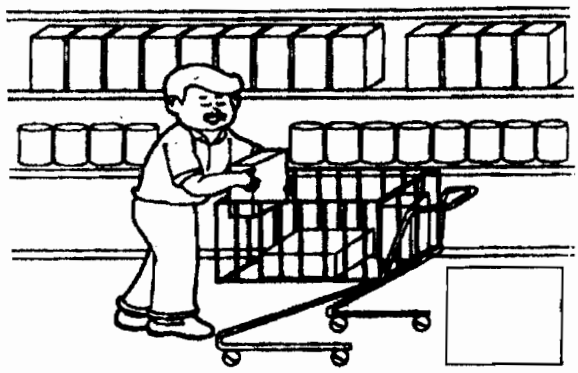

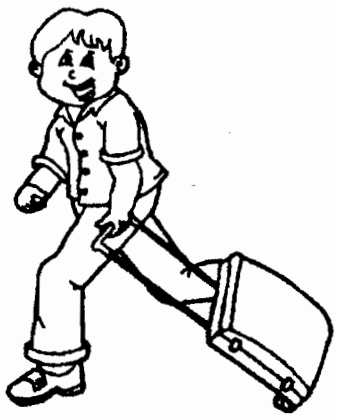

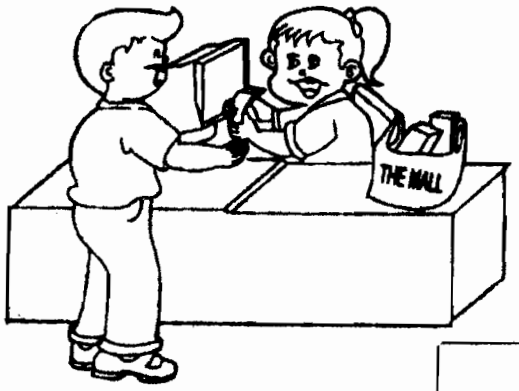

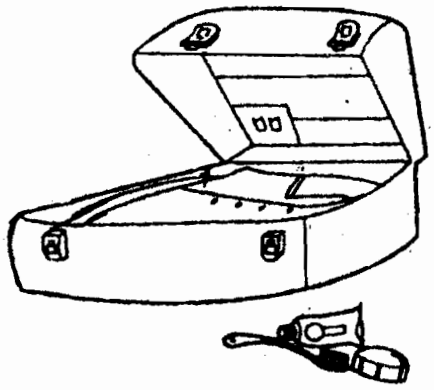

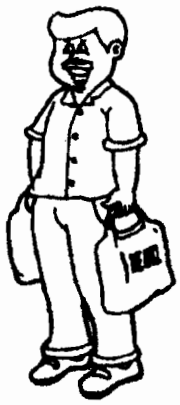

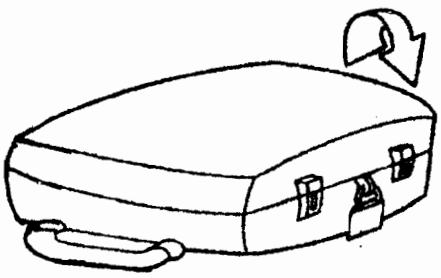

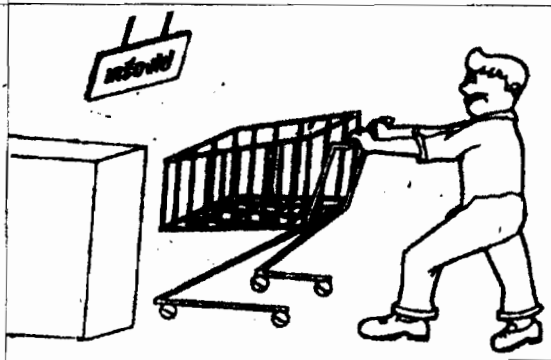

จง ✓ ทับภาพที่ไม่เข้าพวก

1. 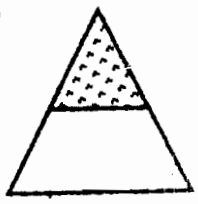 ก	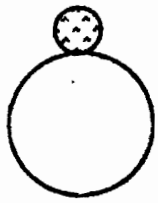 ข	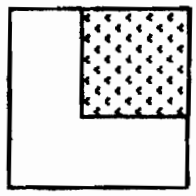 ค	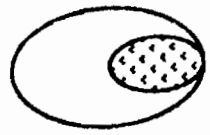 ง
2 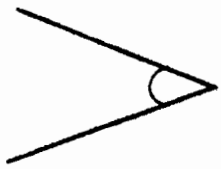 ก	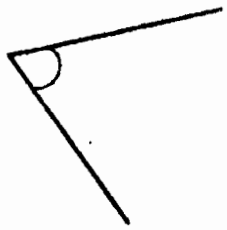 ข	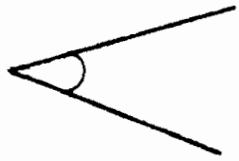 ค	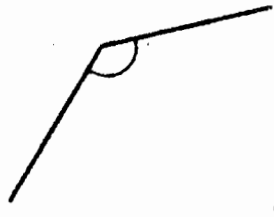 ง
3. 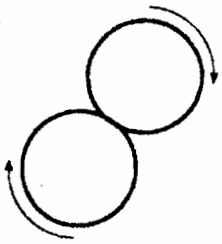 ก	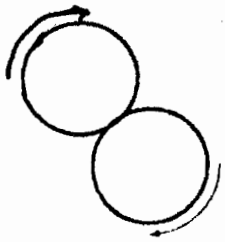 ข	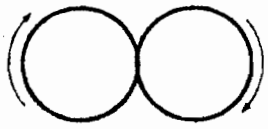 ค	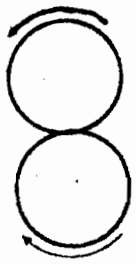 ง
4. 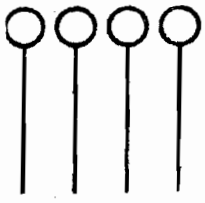 ก	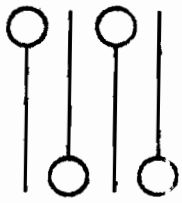 ข	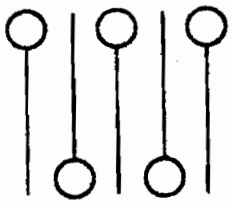 ค	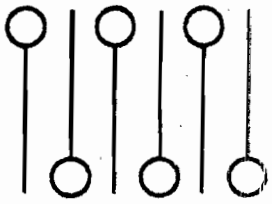 ง
5. 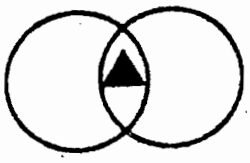 ก	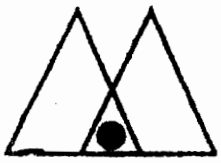 ข	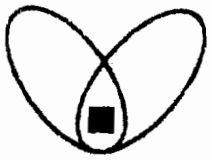 ค	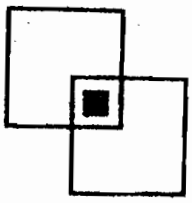 ง

จง✗ ทับรูปที่ทำให้การต่อภาพสมบูรณ์

1.

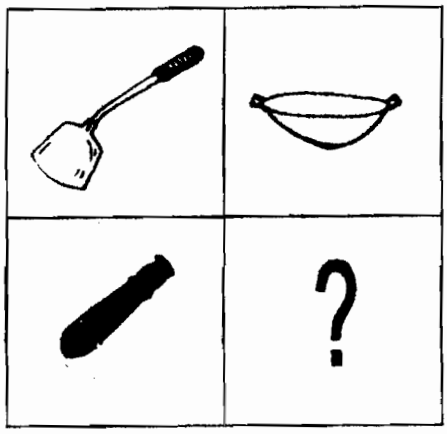

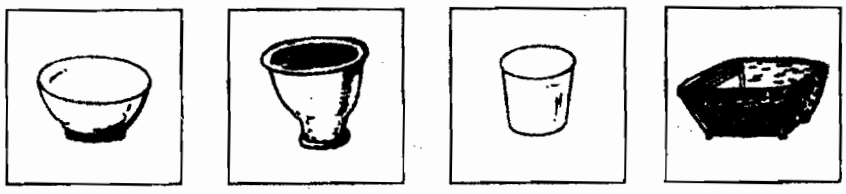

ก ข ค ง

2.

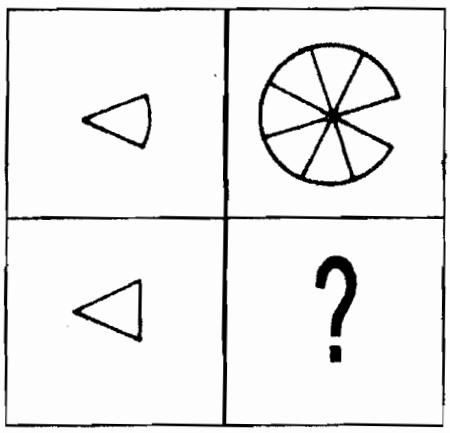

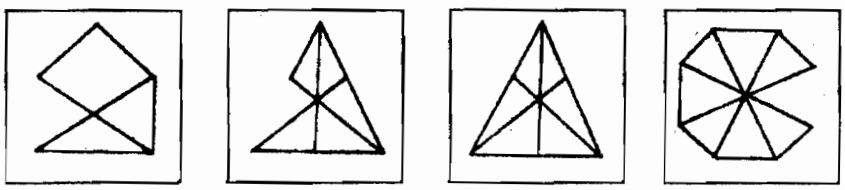

ก ข ค ง

3.

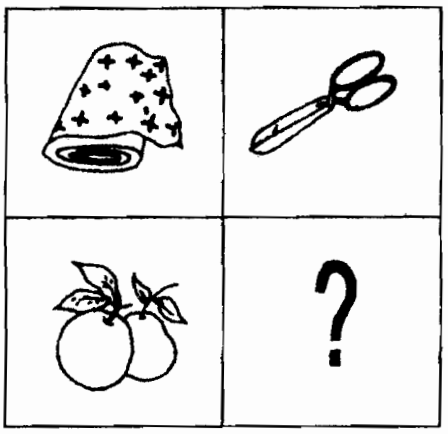

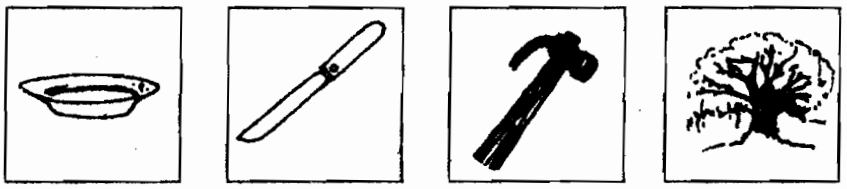

ก ข ค ง

4.

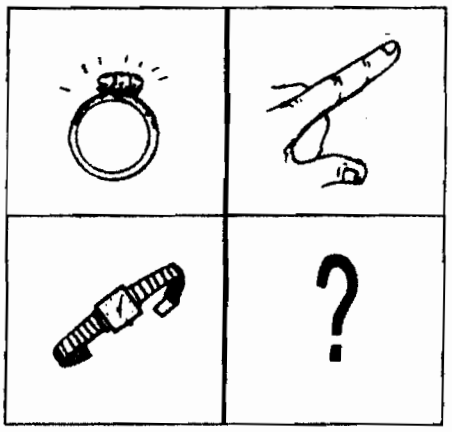

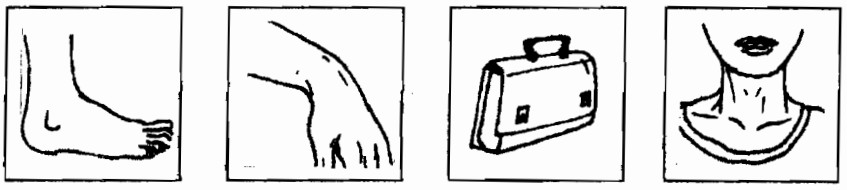

ก ข ค ง

5.

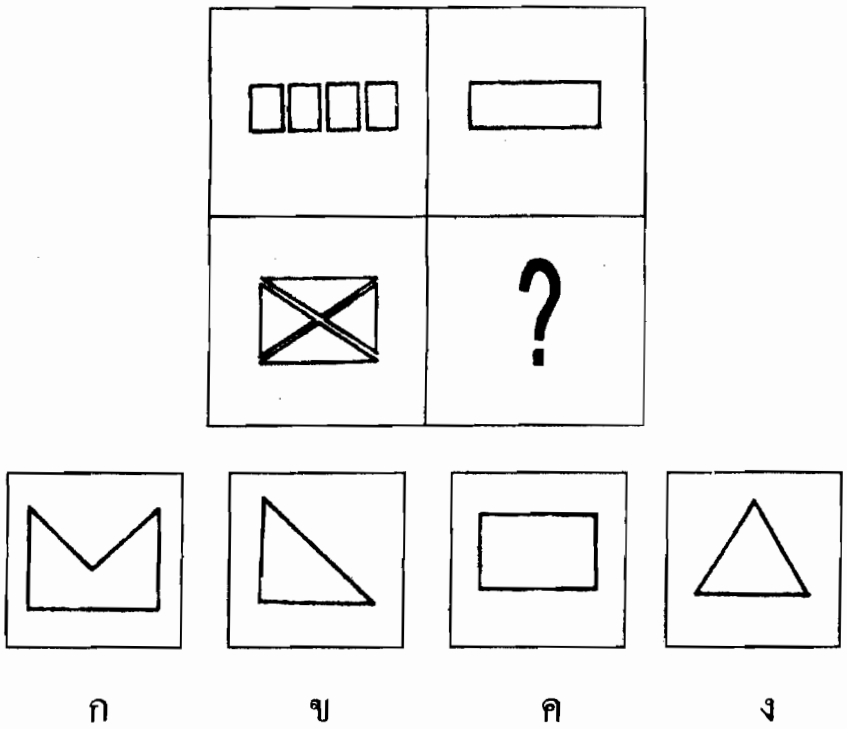

6.

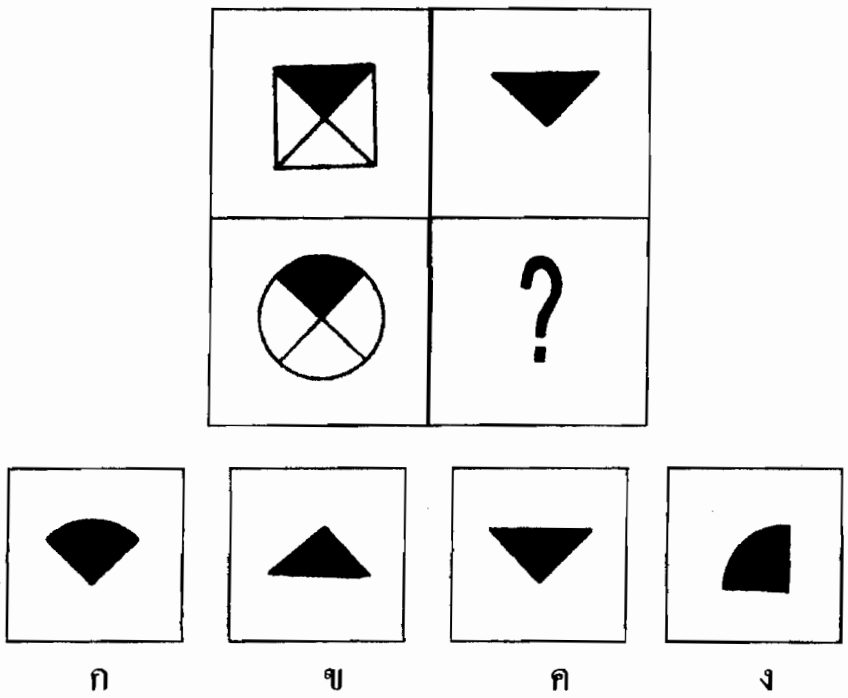

จง ◯ จำนวนตัวเลขตามรูปภาพ

1. 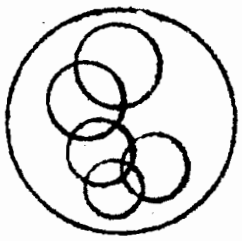 ก.5 ข.6 ค.7	2. 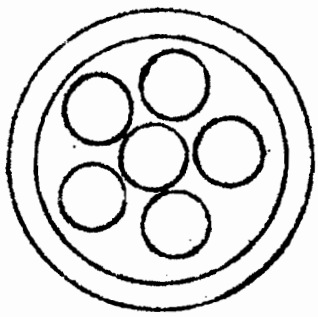 ก.6 ข.7 ค.8
3. 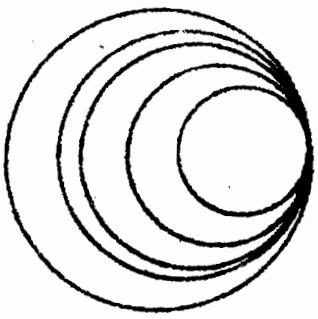 ก.4 ข.5 ค.6	4. 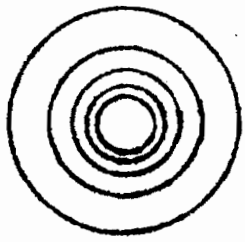 ก.4 ข.5 ค.6
5. 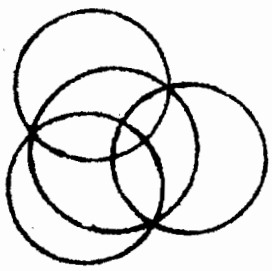 ก.2 ข.3 ค.4	6. 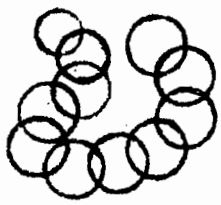 ก.10 ข.11 ค.15
7. 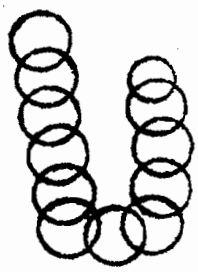 ก.12 ข.13 ค.14	8. 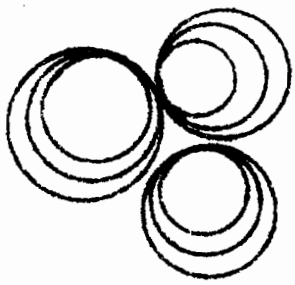 ก.7 ข.8 ค.9

จง✗ ทับภาพที่โจทย์กำหนด

1.

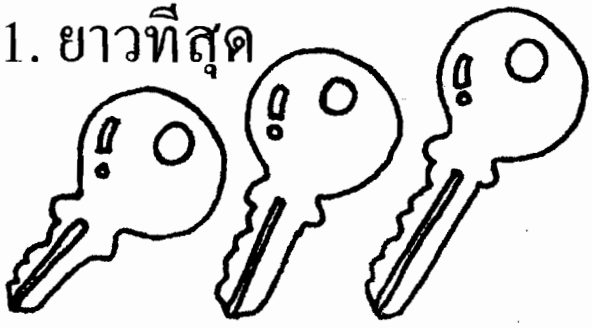

ยาวที่สุด

2.

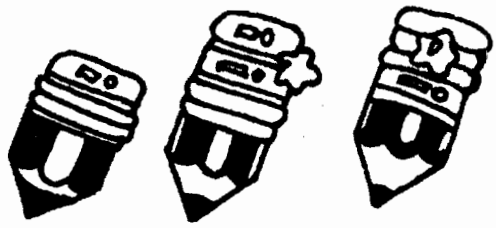

สั้นที่สุด

3.

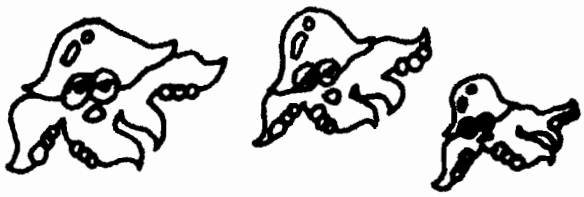

เล็กที่สุด

4.

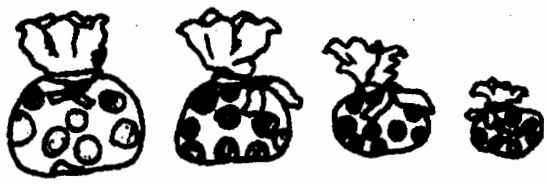

ใหญ่ที่สุด

5.

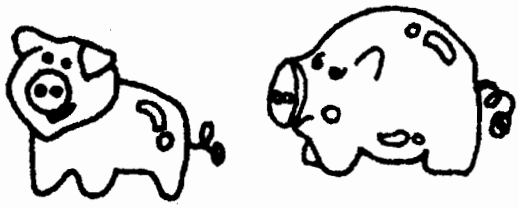

อ้วนกว่า

6.

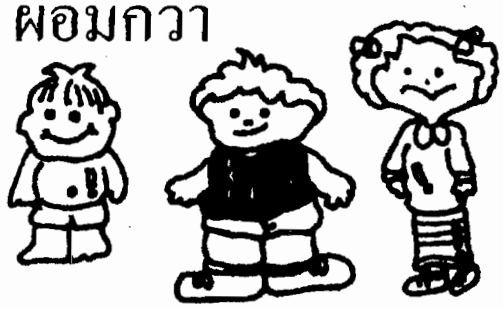

ผอมกว่า

7.

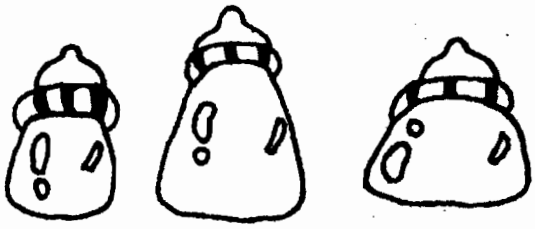

สูงที่สุด

8.

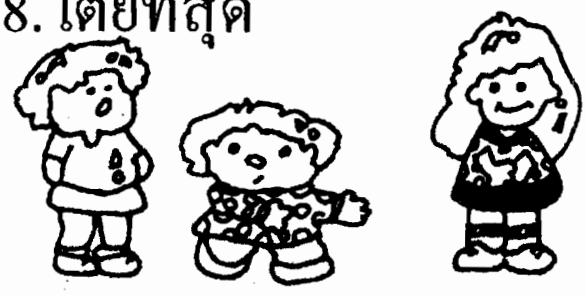

เตี้ยที่สุด

9.

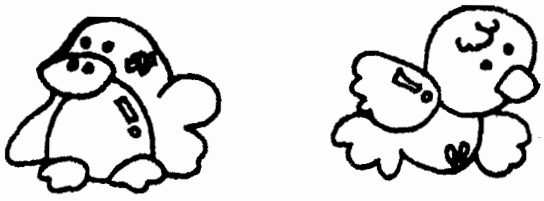

ซ้ายมือ

10.

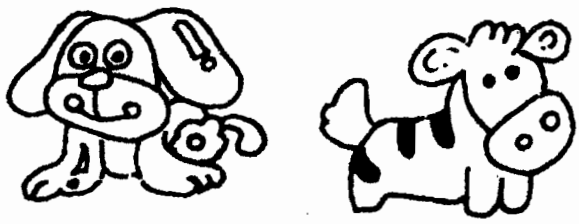

ขวามือ

จง X ทับภาพที่เกี่ยวข้องกับคำอ่านที่อยู่ในช่องแรก

ผล	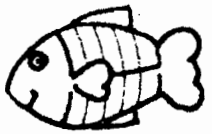 ก	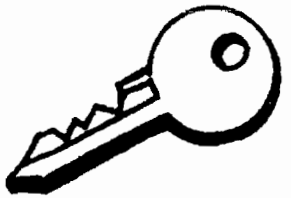 ข	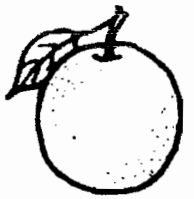 ค	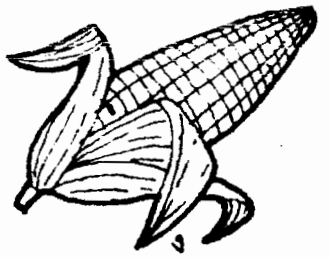 ง
ตัว	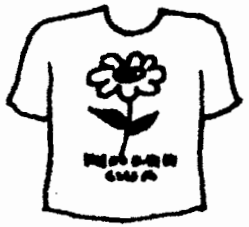 ก	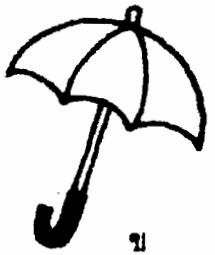 ข	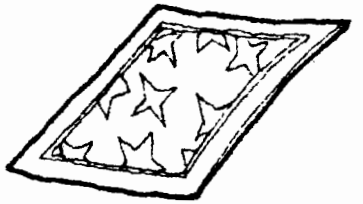 ค	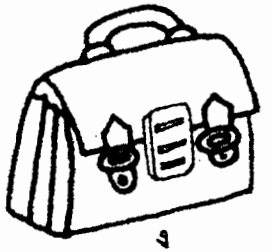 ง
เล่ม	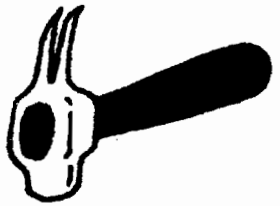 ก	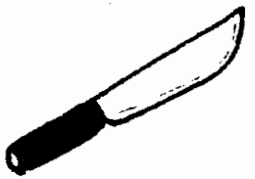 ข	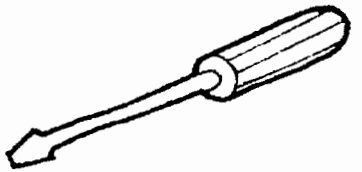 ค	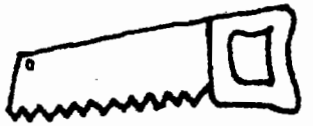 ง
แท่ง	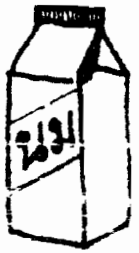 ก	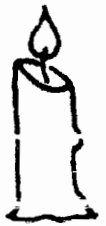 ข	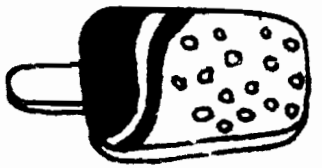 ค	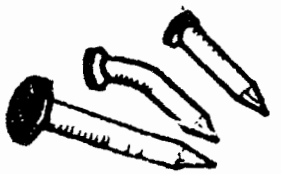 ง

จง ✓ ทับภาพที่โจทย์กำหนด

1.

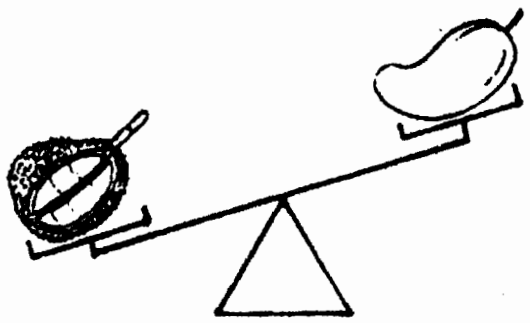

หนักกว่า

2.

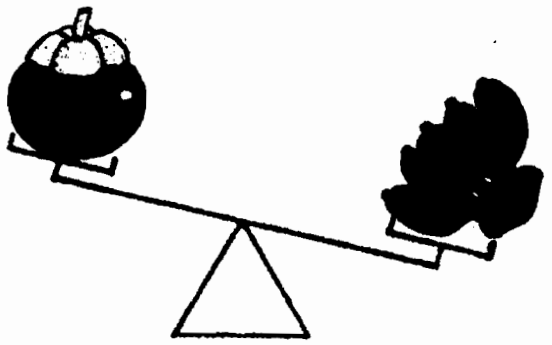

หนักกว่า

3.

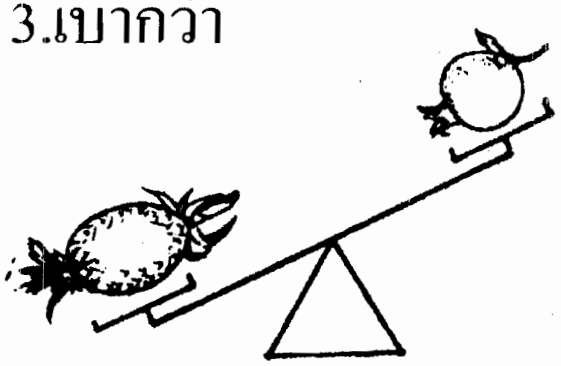

เบากว่า

4.

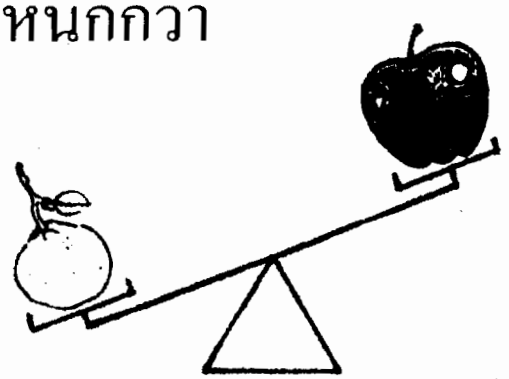

หนักกว่า

5.

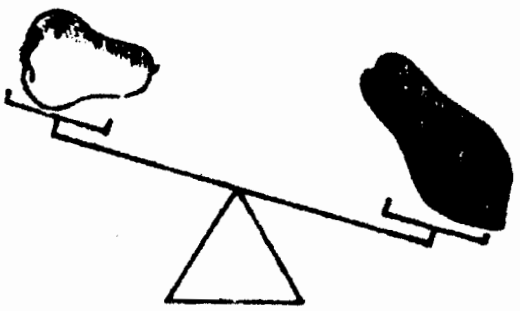

เบากว่า

6.

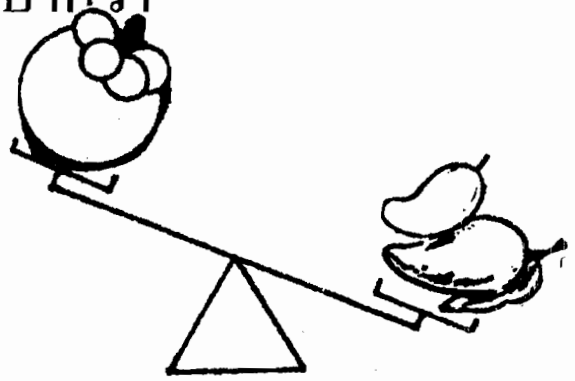

เบากว่า

7.

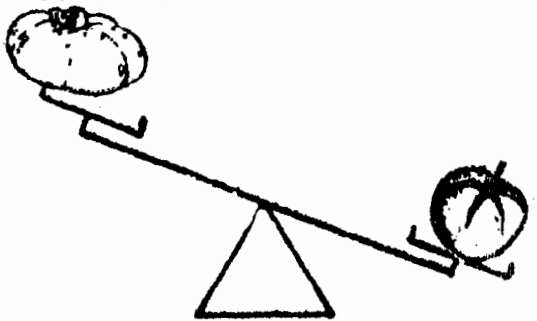

หนักกว่า

8.

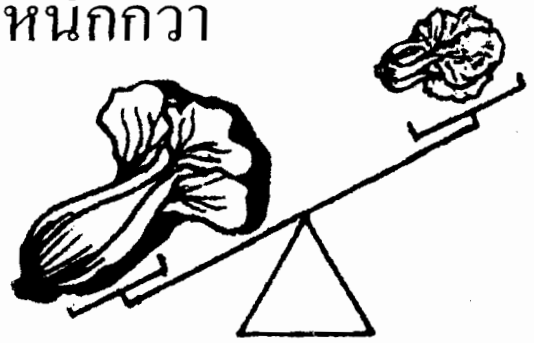

หนักกว่า

จง ✓ ภาพที่มีความสัมพันธ์เป็นชุดเดียวกัน

1.

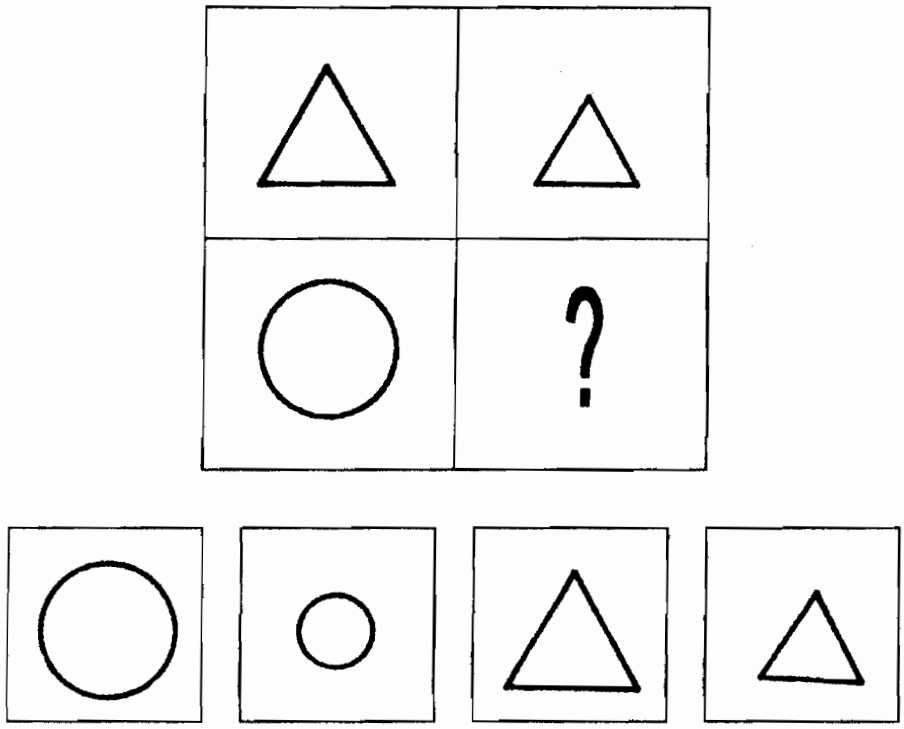

1 2 3 4

2.

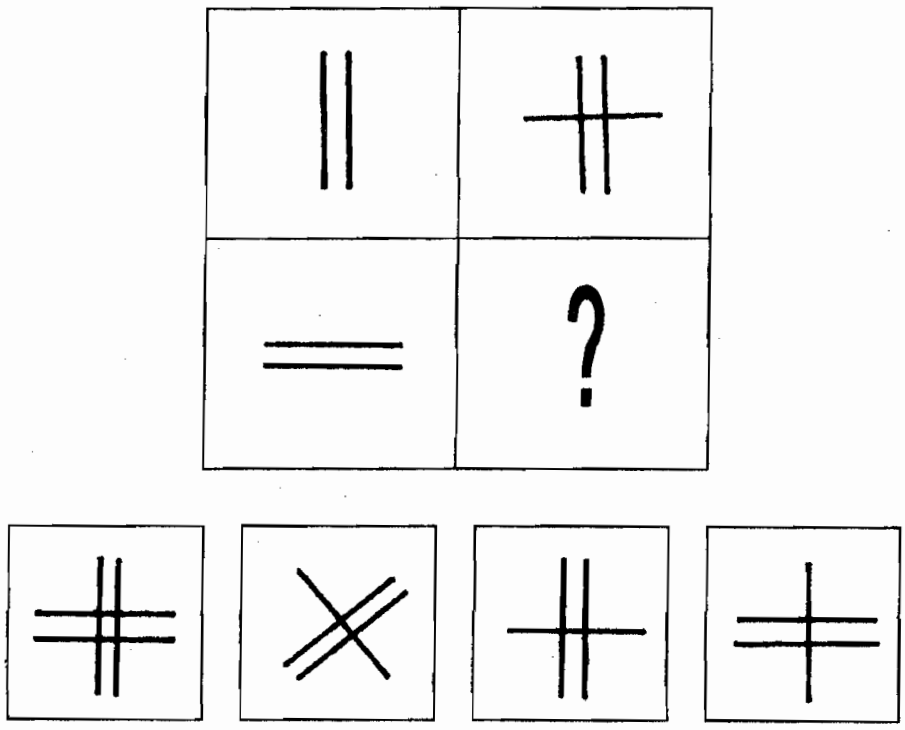

1 2 3 4

3.

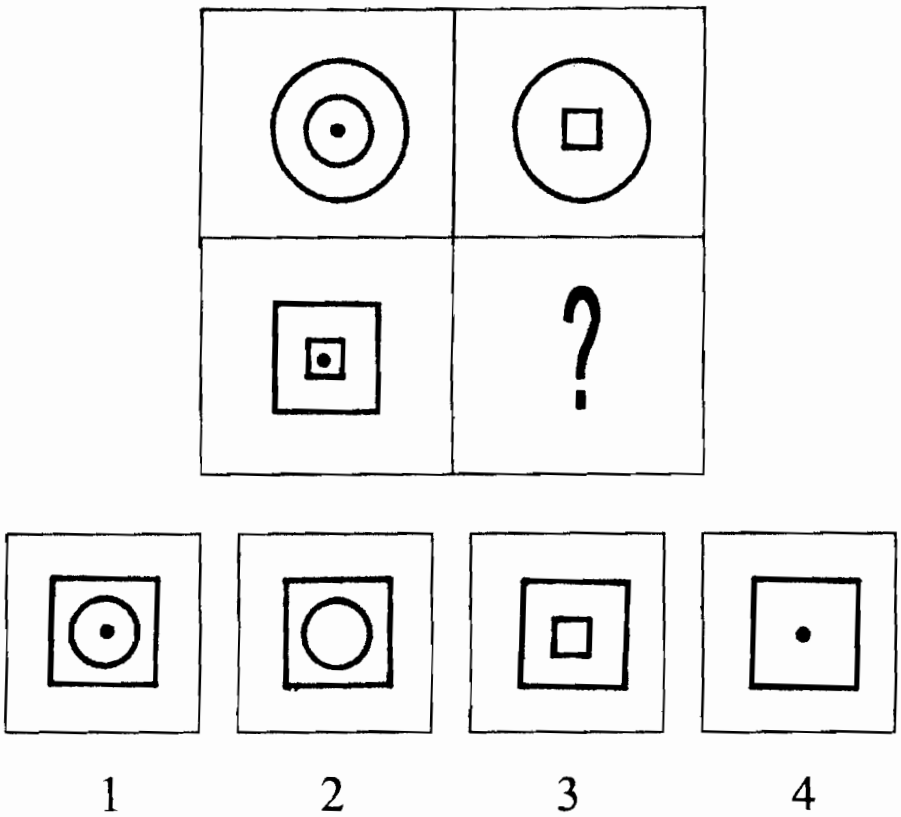

4.

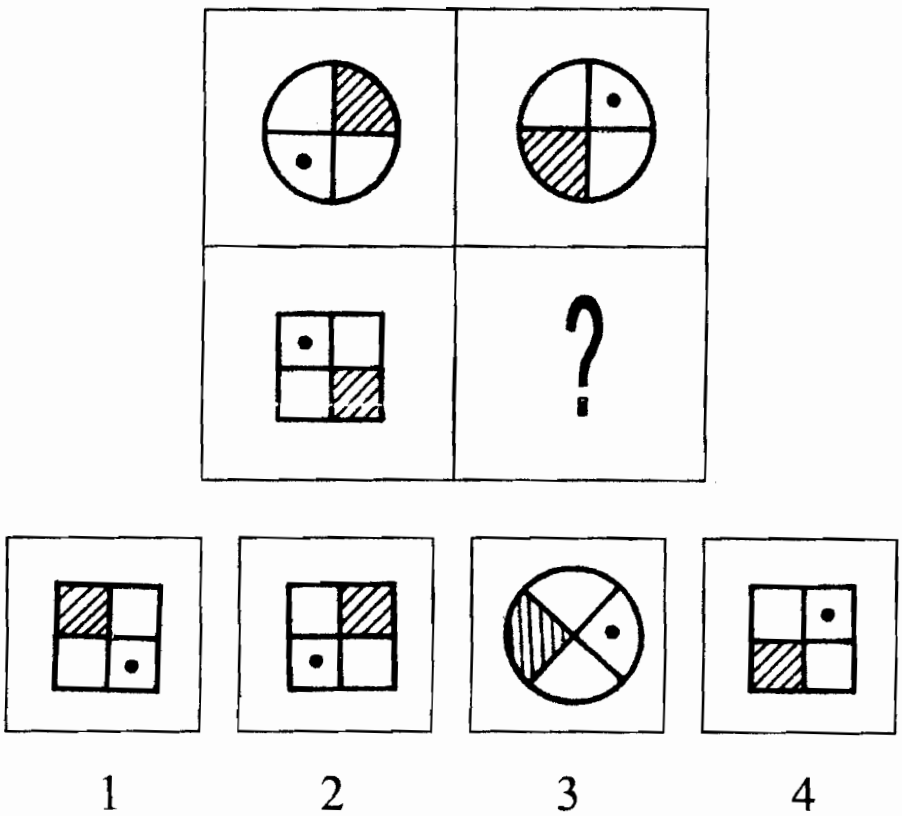

5.

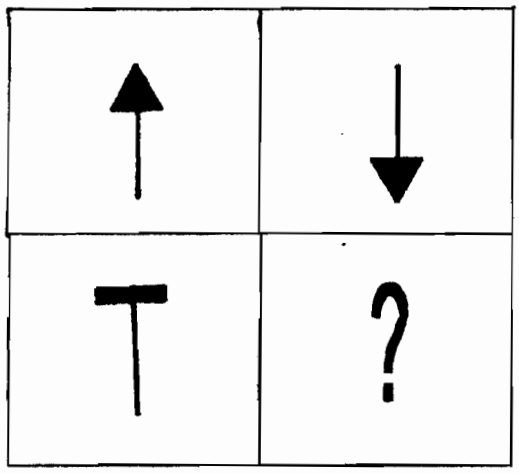

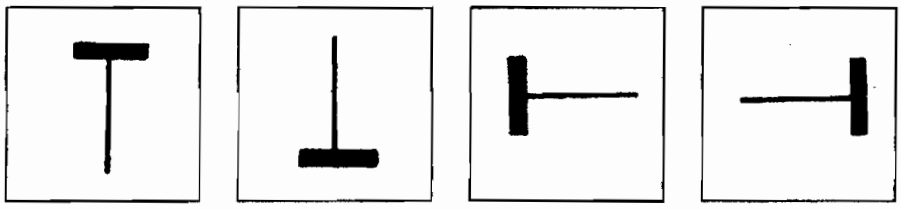

1 2 3 4

6.

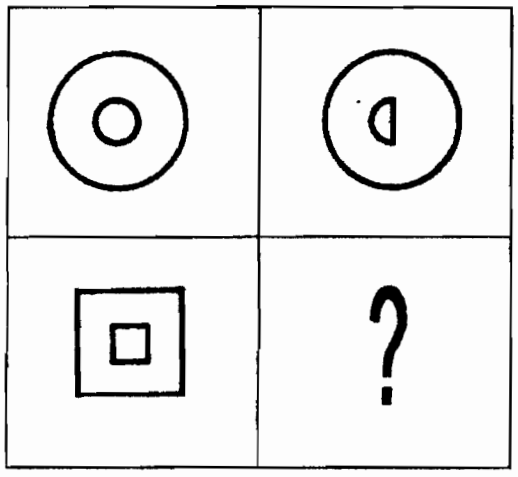

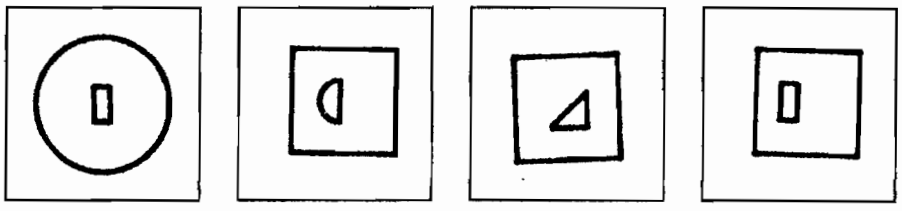

1 2 3 4

7.

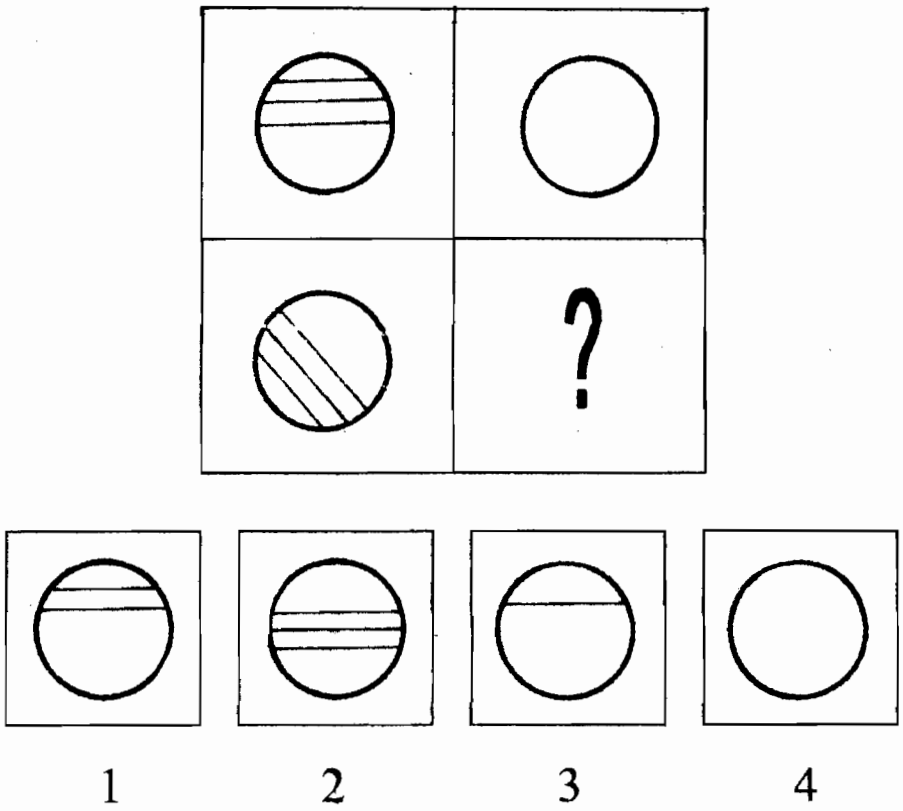

8.

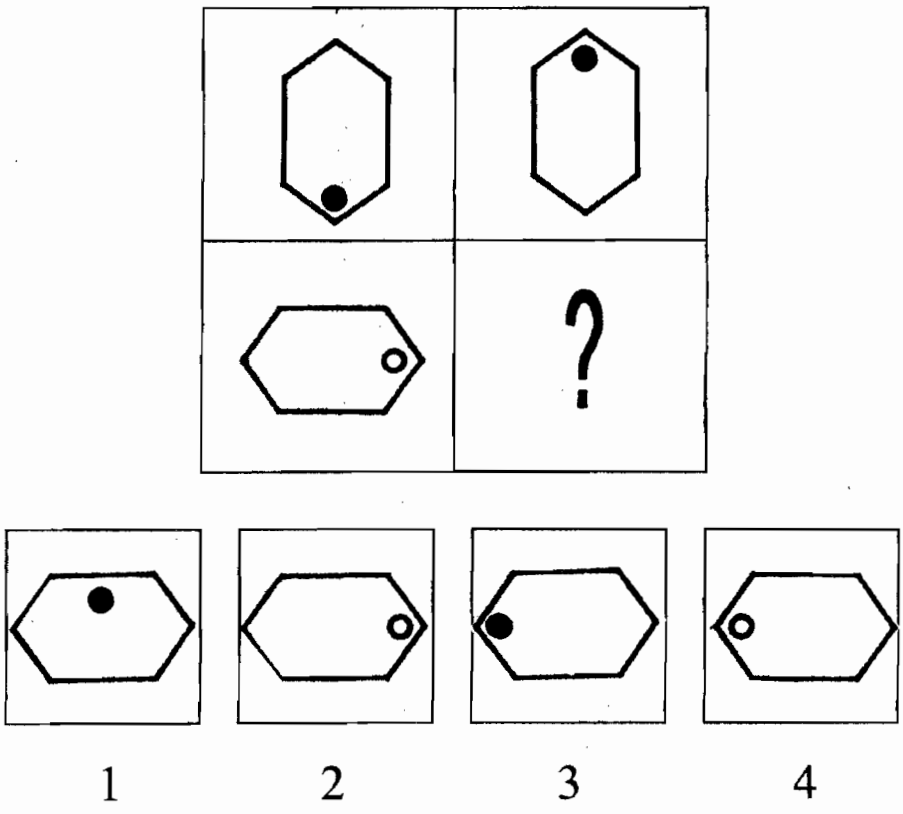

9.

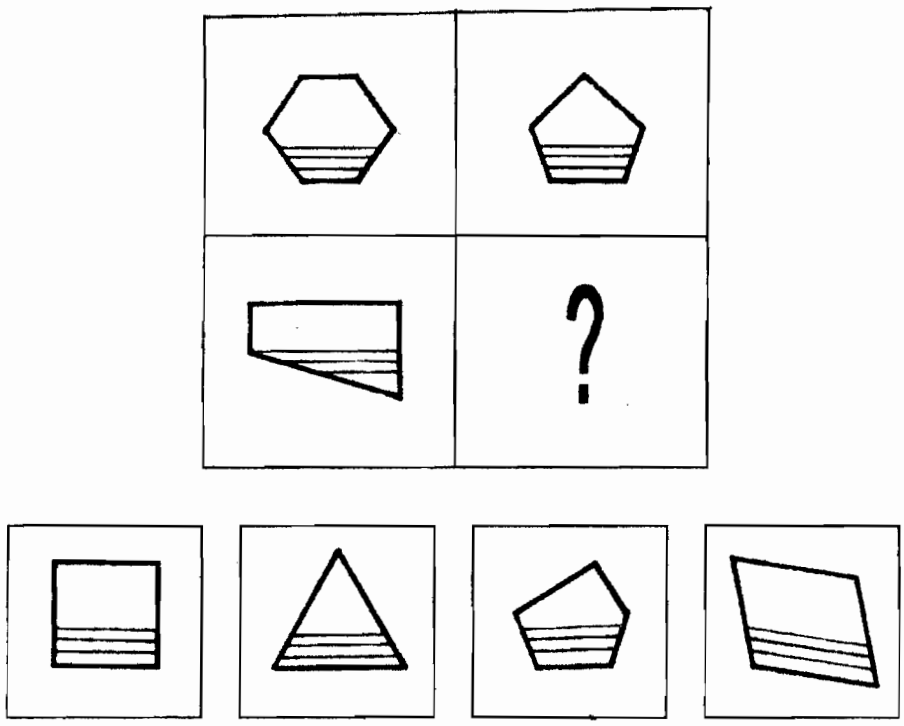

1 2 3 4

10.

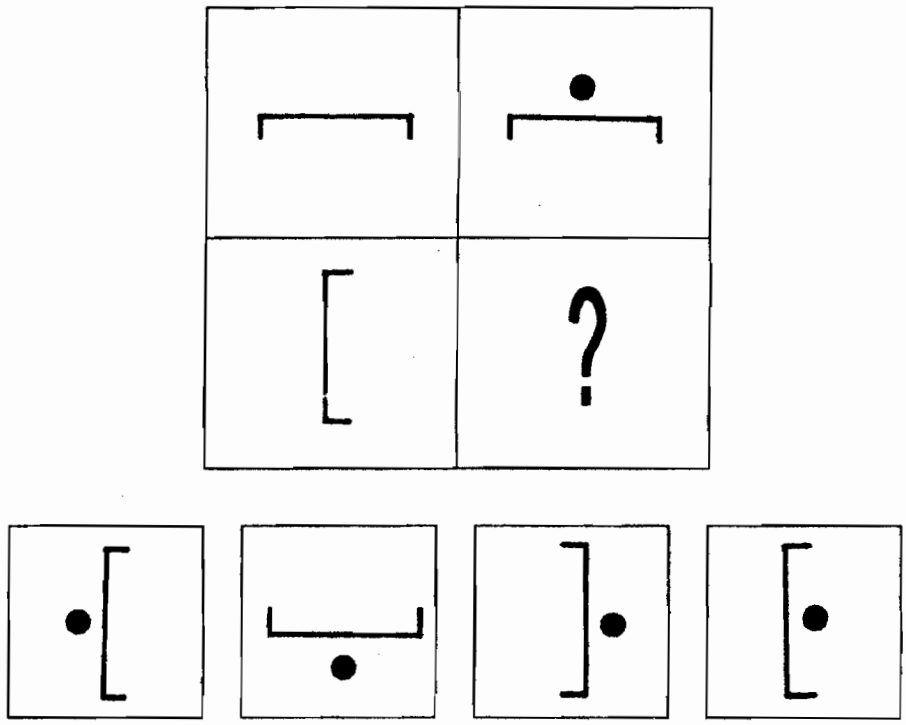

1 2 3 4

จง ✓ ในวงกลมที่มีความหมายตรงกับคำในภาพ

1.

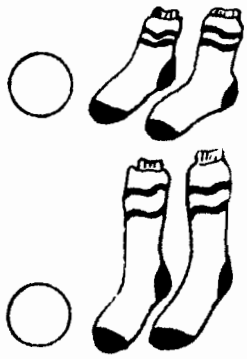

สั้น

2. ยาว

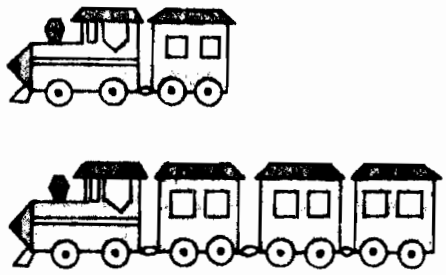

3. ยาว

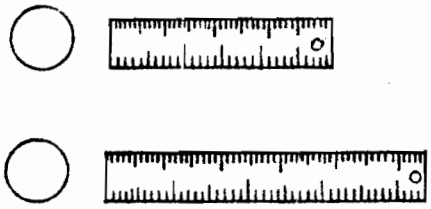

4.

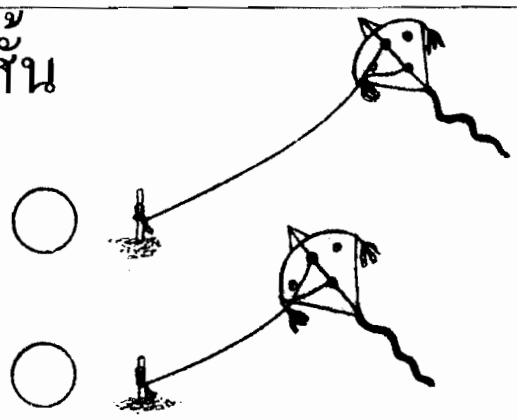

สั้น

5.

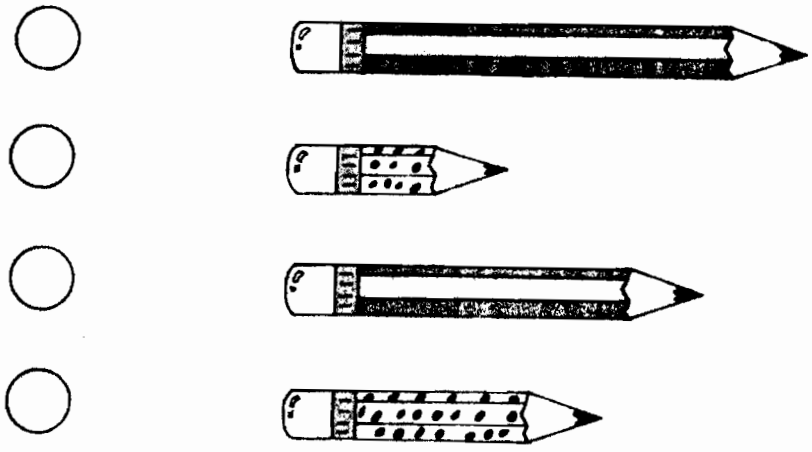

ยาวที่สุดและสั้นที่สุด